جامعة الإمام عبدالرحمن بن فيصل
IMAM ABDULRAHMAN BIN FAISAL UNIVERSITY

عمادة التعليم الإلكتروني والتعلم عن بعد
كلية الدراسات التطبيقية وخدمة المجتمع
إدارة أعمال

Coffee cup
كوفي كوب

www.cofe-cup.net

مقرر مبادئ الإحصاء
جزئية الإختبار الفصلي
الفصل الثاني ١٤٣٨هـ

دكتور المادة : د. فراس حداد

مقدمة في الاحصاء

علم الاحصاء :
هو العلم الذي يهتم بطرق جمع وعرض وتبويب وتحليل البيانات لاتخاذ القرار المناسب بناءاً على هذا التحليل .

- **يستخدم الاحصاء في كل الحقول العلمية التي يتعامل معها الانسان مثل:**

التعليم، الصحة، الادارة، الزراعة،..... الخ.

- **الاحصاء له خاصيتان:**

أ. **نظرية** وهو ما يسمى (الاحصاء الرياضي)
ب . **عملية**
النظرية : حيث يتعامل علم الاحصاء مع البرهان لبعض النظريات الاحصائية، الاشتقاق، القوانين، المعادلات.
العملية : وهي تطبيق هذه النظريات او القوانين او القواعد الرياضية لحل بعض المشكلات الحقيقية في المجتمع.

- **يقسم الاحصاء العملي الى قسمين حسب التعامل مع البيانات وهما:**

١. **الوصفي :** ويتضمن جمع وعرض وتحليل بيانات العينة باستخدام (الرسومات الاحصائية، المقاييس الاحصائية، والجداول) حيث تؤدي هذه الى وصف البيانات.
٢. **التحليلي (الاستقرائي):** يقوم بتفسير النتائج التي يصل اليها الاحصاء الوصفي لاتخاذ القرارات المناسبة وتعميمها على المجتمع

<u>بعض المصطلحات الاحصائية المهمة:</u>

المجتمع: هو مجموع جميع الافراد موضوع البحث.

هنالك نوعان من المجتمع بالنسبة الى عدد افراده:

- **منتهي** اي يمكن حصر وعد افراده **مثل** (اعداد الكتب في مكتبة الجامعة).
- **غير منتهية** اي لا نستطيع حصر عدد افراد هذا المجتمع **مثل** (عدد افراد المجتمع الذي يستخدم دواء (panadol).

العينة: مجموعة جزئية من المجتمع.
المعلمة parameter : هو قيمة عددية توصف جميع بيانات التي تمثل المجتمع ويرمز لها بالحروف اليونانية
مثال: معدل اطوال طلاب جامعة الدمام (μ)، والانحراف المعياري لأطوال هؤلاء الطلاب (σ).
الاحصائيات statistics: قيمة عددية تمثل بيانات العينة ويرمز لها بالحروف الانجليزية مثل (M, S, x-bar)
مثال : معدل اطوال عينة مكونة من ٣٠ طالب من طلاب الجامعة.
المتغير variable : الخصائص التي يتصف فيها كل افراد المجتمع او العينة (العمر، الطول، الوزن،...الخ)
جمع البيانات: حتى نقوم بجمع البيانات فأننا لابد من سحب عينة من المجتمع:
<u>طرق سحب العينات هي:</u>

١. العينة العشوائية البسيطة
٢. العينة الطبقية.
٣. العينة العنقودية
٤. العينة المنتظمة
٥. العينة المعيارية

حقوق نسخ وطباعة هذا الملف محفوظة .
لا يجوز للمكتبات أو مراكز النسخ الطباعة دون الحصول على اذن من الناشر
لطلب الحصول عن هذا الاذن يرجى الاستفسار من الحساب الخاص بتويتر @e7sas_ud أو من صاحب موقع منتديات كوفي كوب

طرق سحب العينات

طرق سحب العينات خمس طرق مهمة و رئيسية.

1- العينة العشوائية البسيطة.

- من أهم صفات استخدام هذه الطريقة :

- ❖ حجم المجتمع يجب أن يكون معلوم مسبقاً ، نرمز لحجم المجتمع بالحرف N .
- ❖ يجب أن يكون أفراد المجتمع متجانسين.

مثال : معدل أطوال طلاب كلية الدراسات التطبيقية و خدمة المجتمع.

- N = 1000 طالب. - أريد أن اسحب عينة حجمها n = 50 .
- 1000 – 1 = 999

نرقم افراد المجتمع بهذه الطريقة:

000 , 001 , 002 , 003 , 004 , 005 , ... , 999 =

- نستخدم جداول الأرقام العشوائية.
- ثم نحسب الوسط الحسابي لأطوال الطلاب n = 50 .

أضع أرقام عشوائية و أختار أول ثلاث منزل منهم..

234 56

142 62

157 10

.

.

.

2- العينة الطبقية :

القانون

i: , $n_i = \frac{n}{N} N_i$ تمثل عدد الطبقات

من خصائص هذه الطريقة :

- ❖ أن يكون المجتمع غير متجانس.
- ❖ عدد أفراد المجتمع غير معلوم.

حقوق نسخ وطباعة هذا الملف محفوظة .
لا يجوز للمكتبات أو مراكز النسخ الطباعة دون الحصول على اذن من الناشر
لطلب الحصول عن هذا الاذن يرجى الاستفسار من الحساب الخاص بتويتر @e7sas_ud أو من صاحب موقع منتديات كوفي كوب

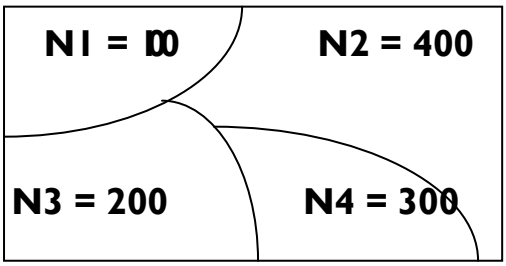

- **مثال** : معدل دخل الفرد في المملكة في شهرٍ ما .

N = 1000

n = 50

N1 + N2 + N3 + N4 = N = 1000

الحل: -

$$n_i = \frac{n}{N} N_i$$

$$n_1 = \frac{n}{N} N_1 = \frac{50}{1000} 100 = 5$$

$$n_2 = \frac{n}{N} N_2 = \frac{50}{1000} 400 = 20$$

$$n_3 = \frac{n}{N} N_3 = \frac{50}{1000} 200 = 10$$

$$n_4 = \frac{n}{N} N_4 = \frac{50}{1000} 300 = 15$$

$$n1 + n2 + n3 + n4 = 50$$

$$5 + 20 + 10 + 15 = 50$$

- **ملاحظة في طريقة العينة الطبقية : نستخدم طريقتين لسحب أفراد العينة ، الأولى باستخدام العينة الطبقية ، أما الثانية فهي العينة العشوائية.**

٣- العينة العنقودية .

المجتمع متجانس وعدد افراده غير معلوم

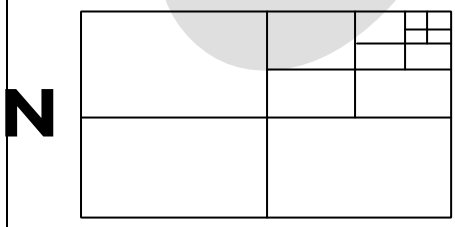

اختار بعشوائية إذا كان أفراد المنطقة تقسيمها كبير و تستمر هذه العملية حتى تستطيع اخذ جزء من المجتمع كعينة . **كما هو موضح بالشكل المجاور**

حقوق نسخ وطباعة هذا الملف محفوظة .
لا يجوز للمكتبات أو مراكز النسخ الطباعة دون الحصول على اذن من الناشر
لطلب الحصول عن هذا الاذن يرجى الاستفسار من الحساب الخاص بتويتر @e7sas_ud أو من صاحب موقع منتديات كوفي كوب

٤- العينة المنتظمة : وهي ان يأخذ للعينة افراد بطريقة منتظمة كأن يقول اريد ان اضيف للعينة كل فرد سابع يخرج من هذا الباب. ويستمر بهذه الطريقة حتى يحصل على العينة المطلوبة.

٥-

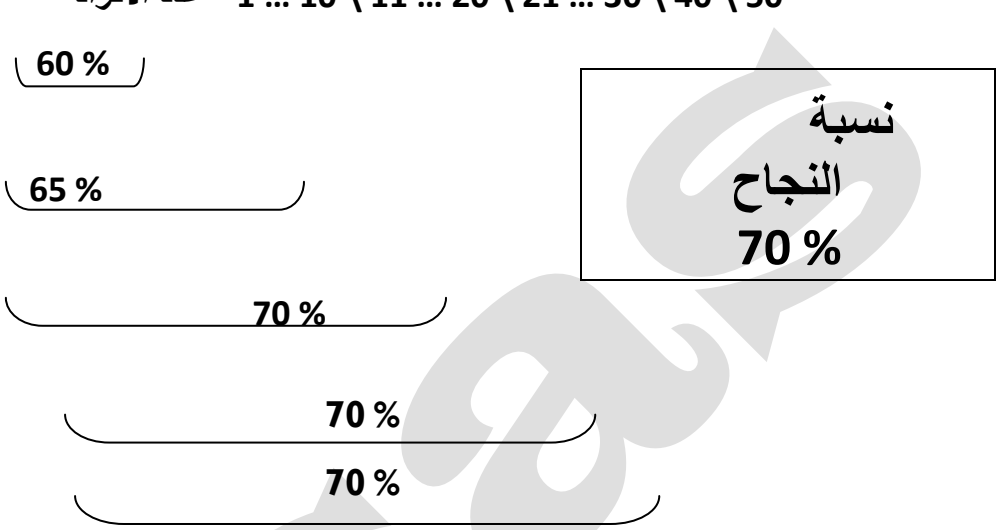

العينة المعيارية.

- **تستخدم في الدراسات الطبية.**

حقوق نسخ وطباعة هذا الملف محفوظة . الفصل الثاني ١٤٣٨
لا يجوز للمكتبات أو مراكز النسخ الطباعة دون الحصول على اذن من الناشر
لطلب الحصول عن هذا الاذن يرجى الاستفسار من الحساب الخاص بتويتر @e7sas_ud أو من صاحب موقع منتديات كوفي كوب

المحاضرة الثالثة

طرق عرض البيانات الفردية

- **طرق عرض البيانات**

١) طريقة الجداول

وهي عبارة عن وضع البيانات في جداول ، حيث يوضع عنوان للجدول بما يحتوي ها الجدول من معلومات .

مثال : كان عدد الطلبة في أحدى المدارس الأساسية في سنة ١٩٩٥ م كما **في الجدول (١)** :

الصف	عدد الطلبة
الأول	٤٥
الثانية	٤٠
الثالث	٤٠
الرابع	٣٢
الخامس	٣٠
السادس	٣٠
السابع	٢٥
الثامن	٢٥
التاسع	٢٥
العاشر	٢٥

٢) طريقة المستطيلات أو الأعمدة :

توضح المسميات على محور أفقي ورسم مستطيل على كل مسمى يكون طول إرتفاعه ممثلاً بالقيمة المقابلة لذلك المسمى وذلك باستعمال مقياس رسم مناسب .

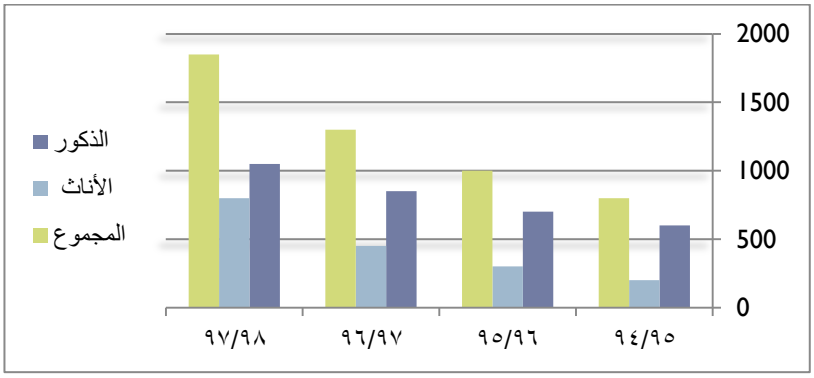

مثال : يمثل الجدول (٢) أعداد الطلبة في أحدى الكليات في جامعة الدمام خلال السنوات ١٩٩٥ / ٩٤ – ١٩٩٨ / ٩٧

السنة	الذكور	الأناث	المجموع
٩٥/٩٤	٦٠٠	٢٠٠	٨٠٠
٩٦/٩٥	٧٠٠	٣٠٠	١٠٠٠
٩٧/٩٦	٨٥٠	٤٥٠	١٣٠٠
٩٨/٩٧	١٠٥٠	٨٠٠	١٨٥٠

أعرض هذه البيانات بطريقة المستطيلات

حقوق نسخ وطباعة هذا الملف محفوظة .
لا يجوز للمكتبات أو مراكز النسخ الطباعة دون الحصول على اذن من الناشر
لطلب الحصول عن هذا الاذن يرجى الاستفسار من الحساب الخاص بتويتر @e7sas_ud أو من صاحب موقع منتديات كوفي كوب

٣) طريقة الخط المنكسر :

تستعمل هذه الطريقة لعرض البيانات الناتجة من تغير ظاهره أو عدة ظواهر مع مسميات أو مع الزمن أو تغير أعداد الطلبة في جامعة مع السنوات أو تغير درجة حرارة مريض مع الزمن .

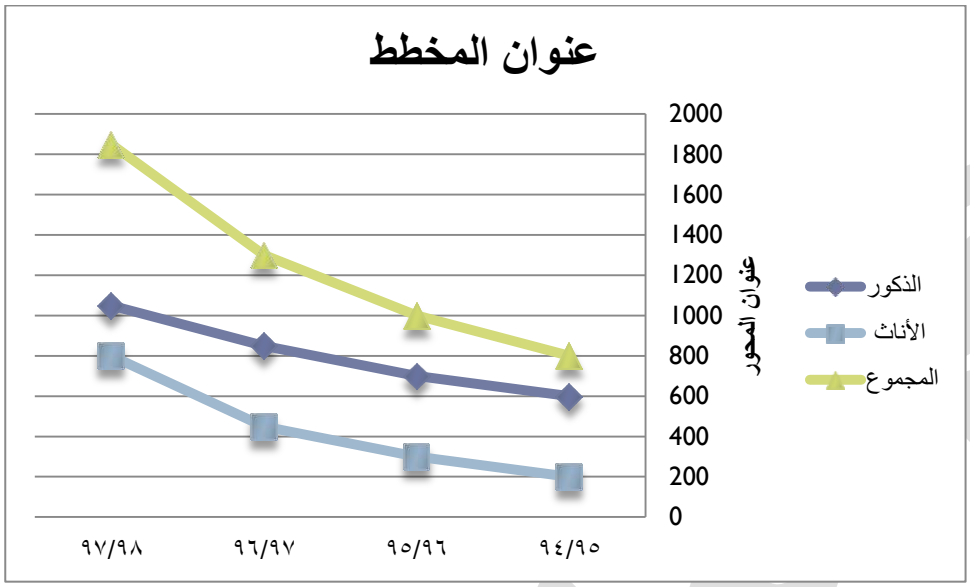

مثال : أعرض البيانات في الجدول السابق بطريقة الخط المنكسر :

٤) طريقة الخط المنحني

هي نفسها طريقة الخط المنكسر والفرق الوحيد هو بطريقة توصيل بين النقاط التالية بحيث تكون هنا على شكل منحنى .

٥) طريقة الدائرة :

نقوم بتقسيم الكل إلى أجزاءه فيمثل المجموع الكلي بدائرة كاملة ويمثل كل جزء بقطاع دائرة

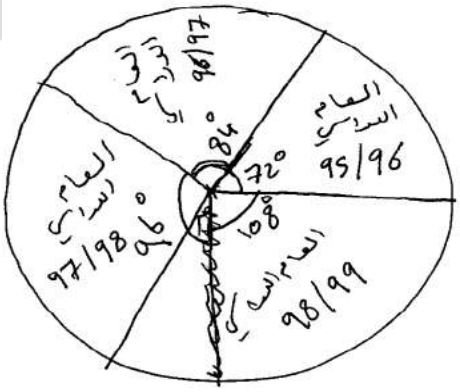

مثال : يمثل الجدول رقم (٣) عدد أعضاء هيئة التدريس في أحدى الجامعات خلال السنوات ٩٦/٩٥ ــ ٩٩/٩٨

جدول رقم (٣)

العام الجامعي	عدد أعضاء هيئة التدريس
٩٦/٩٥	٩٥
٩٧/٩٦	١٠٥
٩٨/٩٧	١٢٠
٩٩/٩٨	١٣٥
	٤٥٠

أعرض هذه المعلومات بطريقة الدائرة

حقوق نسخ وطباعة هذا الملف محفوظة .
لا يجوز للمكتبات أو مراكز النسخ الطباعة دون الحصول على اذن من الناشر
لطلب الحصول عن هذا الاذن يرجى الاستفسار من الحساب الخاص بتويتر @e7sas_ud أو من صاحب موقع منتديات كوفي كوب

المجموع الكلي = ٩٥+١٠٥+١٢٠+١٣٥ = **٤٥٠**
حتى نحسب الزاوية لأي قطاع نطبق القانون التالي :

زاوية القطاع = ٣٦٠ ×عدد أعضاء هيئة التدريس لهذه السنة ÷ المجموع الكلي

زاوية قطاع ٩٦/٩٥ = ٣٦٠ × ٩٠÷٤٥٠ = ٧٢°

زاوية قطاع ٩٧/٩٦ = ٣٦٠ × ١٠٥÷٤٥٠ = ٨٤°

زاوية قطاع ٩٨/٩٧ = ٣٦٠ × ١٢٥÷٤٥٠ = ٩٦°

زاوية قطاع ٩٩/٩٨ = ٣٦٠ × ١٣٥÷٤٥٠ = ١٠٨°

- **بناء التوزيع التكراري :**

تعريف :
التوزيع التكراري هو عبارة عن جدول يحتوي على عمودين
الأول يمثل الفئات
الثاني يمثل التكرارات

خصائص هذا التوزيع
١) الفئات تكون غير متداخلة
٢) يجب أن تكون الفئات ذات أطوال متساوية
٣) أن تحتوي هذه الفئات على جميع البيانات التي نريد تمثيلها

حقوق نسخ وطباعة هذا الملف محفوظة .
لا يجوز للمكتبات أو مراكز النسخ الطباعة دون الحصول على اذن من الناشر
لطلب الحصول عن هذا الاذن يرجى الاستفسار من الحساب الخاص بتويتر @e7sas_ud أو من صاحب موقع منتديات كوفي كوب

المحاضرة الرابعة والخامسة

طرق عرض البيانات الفردية

- **العينة العشوائية البسيطة**

١- حجم المجتمع معروف مسبقاً
٢- المجتمع متجانس

حجم المجتمع (N)

- N = 1000
- 1000 – 1 = 999

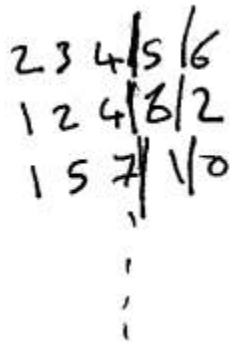

نرقم افراد المجتمع بهذه الطريقة:

= 000 , 001 , 002 , 003 , 004 , 005 , … , 999

حجم العينة N = 100

حقوق نسخ وطباعة هذا الملف محفوظة . الفصل الثاني ١٤٣٨
لا يجوز للمكتبات أو مراكز النسخ الطباعة دون الحصول على اذن من الناشر
لطلب الحصول عن هذا الاذن يرجى الاستفسار من الحساب الخاص بتويتر @e7sas_ud أو من صاحب موقع منتديات كوفي كوب

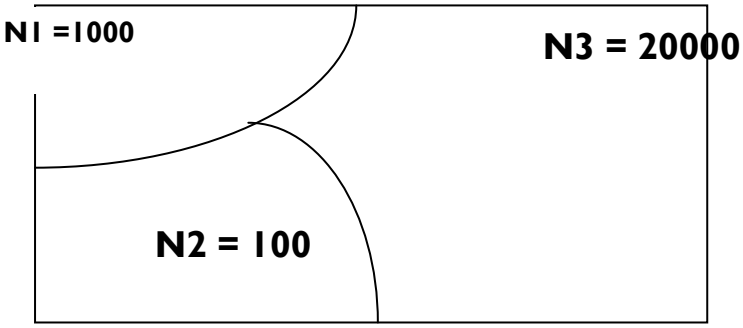

- **العينة الطبقة**

N1 + N2 + N3 = N

N = 100 تعطى مسبقاً

100+1000+20000

$$n_1 + n_2 + n_3 = n$$

$$n_1 = \frac{n}{N} \times N_1 =$$

$$= \frac{100}{2100} \times 1000 =$$

$$n_2 =$$

$$n_3 =$$

ملاحظة في طريقة العينة الطبقية : نستخدم طريقتين لسحب أفراد العينة ، الأولى باستخدام العينة الطبقية ، أما الثانية فهي العينة العشوائية البسيطة.

حقوق نسخ وطباعة هذا الملف محفوظة . الفصل الثاني ١٤٣٨
لا يجوز للمكتبات أو مراكز النسخ الطباعة دون الحصول على اذن من الناشر
لطلب الحصول عن هذا الاذن يرجى الاستفسار من الحساب الخاص بتويتر @e7sas_ud أو من صاحب موقع منتديات كوفي كوب

- **بناء التوزيع التكراري**

مثال : أبن التوزيع التكراري للبيانات التالية :التي تمثل علامات ٣٠ طالب في إمتحان نهائي لمبادئ الإحصاء

١٥ ، ٢١ ، ٢٢ ، ٢٥ ، ٣٠ ، ٣٥ ، ٣٣ ، ١٨ ، ٤٨ ، ٤٢ ، ٤٧
٢٦ ، ١٩ ، ٢٠ ، ٢٩ ، ٣٠ ، ٣٨ ، ٣٦ ، ٣٥ ، ١٩
١٧ ، ١٦ ، ٢١ ، ٢٢ ، ٣٢ ، ٣٣ ، ٣٥ ، ٤٨ ، ٤٥ ، ٤٦

يتم بناء التوزيع حسب الخطوات التالية :

١- نحدد عدد الفئات وعادة ما تكون بين ٥ و ١٥
في مثالنا لتكن عدد الفئات ٦
٢- المدى = أكبر مشاهدة – أصغر مشاهدة
٤٧ – ١٥ = ٣٢
٣- نجد طول الفئة Δ وتسمى دلتا
طول الفئة = $\frac{\text{المدى}}{\text{عدد الفئات}}$

$\Delta = \frac{32}{6} = 5.333$ الأعلى 6
التقريب دائماً يكون للأعلى

ملاحظة : طول الفئة يجب أن يكون متناسق مع البيانات فإذا كانت البيانات أعداد صحيحة يجب أن يكون طول الفئة عدد صحيح .
وإذا كانت البيانات ذات منزلة عشرية واحد يجب أن يكون كذلك طول الفئة ذو منزلة عشرية واحدة وهكذا
مثال : حول كيف نقرب Δ حسب البيانات الموجودة في الدراسة .

- إذا كانت البيانات ذات منزلة عشرية واحدة

$\Delta = 2.56 \simeq 2.6$
$\Delta = 6.333 \simeq 6.4$
$\Delta = 4.2476812 \simeq 4.3$

- إذا كانت البيانات ذات منزلتين عشرية

الدرس
$\Delta = 4.2476812 \simeq 4.25$
$\Delta = 6.333 \simeq 6.34$

حقوق نسخ وطباعة هذا الملف محفوظة .
لا يجوز للمكتبات أو مراكز النسخ الطباعة دون الحصول على اذن من الناشر
لطلب الحصول عن هذا الاذن يرجى الاستفسار من الحساب الخاص بتويتر @e7sas_ud أو من صاحب موقع منتديات كوفي كوب

٤- الفئة الأولى هي الأهم :

الفئة تتكون من حدين حد أدنى وحد أعلى

الحد الأدنى للفئة هو أصغر من أو يساوي

أصغر مشاهدة ويفضل أختيار أصغر مشاهدة من بين المشاهدات

في مثالنا :

الحد الأدنى = ١٥

الحد الأعلى = الحد الأدنى + Δ - وحدة دقة

= ١٥+٦-١ = ٢٠

❖ الفئة الأولى في التوزيع التكراري ١٥ – ٢٠

وحدة الدقة تتناسب مع شكل البيانات إذا كانت البيانات أعداد صحيحة كان وحدة الدقة ١

وإذا كانت البيانات ذات منزلة عشرية واحدة كانت وحدة الدقة تساوي ٠.١

أذا كانت البيانات ذات منزلتين كانت وحدة الدقة هي ٠.٠١

ثلاث منازل عشرية كانت وحدة الدقة ٠.٠٠١

الفئات	تفريغ البيانات	التكرارات (f_i)	مراكز الفئات (X_i)	الفئات الفعلية
15 – 20	//////	7	17.5	14.5 – 20.5
21 – 26	////	6	23.5	20.5 – 26.5
27 – 32	////	4	29.5	26.5 – 32.5
33 – 38	//////	7	35.5	32.5 – 38.5
39 – 44	///	3	41.5	38.5 – 44.5
45 – 50	///	3	47.5	44.5 – 50.5
المجموع		$30 = \sum_{i=1}^{6} f_i =$ عدد البيانات		

- لبناء الفئات الأخرى فقط نضيف طول الفئة Δ إلى كل حد من الحدين الأدنى والأعلى
- ملاحظة : الفرق بين كل حد والحد الذي يسبقه هو يمثل طول الفئة

عدد الفئات

$$\sum_{i=1}^{6} f_i = f_1 + f_2 + f_3 + f_4 + f_5 + f_6$$
$$= 7 + 6 + 4 + 7 + 3 + 3$$
$$= 30$$

مركز الفئة

$$i = \frac{\text{الحد الأدنى للفئة } i + \text{الحد الأعلى للفئة}}{2}$$

مركز الفئة

$$= \frac{15 + 20}{2} = \boxed{17.5}$$

حقوق نسخ وطباعة هذا الملف محفوظة .
لا يجوز للمكتبات أو مراكز النسخ الطباعة دون الحصول على اذن من الناشر
لطلب الحصول عن هذا الاذن يرجى الاستفسار من الحساب الخاص بتويتر @e7sas_ud أو من صاحب موقع منتديات كوفي كوب

ولإيجاد بقية مراكز الفئة فقط نضيف طول الفئة

- **الفئات الفعلية** تتكون بطرح نصف وحدة دقة من الحد الأدنى لكل فئة وإضافة نصف وحدة دقة للحد الأعلى لكل فئة .
- في مثالنا وحدة الدقة = ١
  نصفها = ٠.٥
  إذا كانت وحدة الدقة ٠.١ نصفها $\frac{0.1}{2} = 0.05$
- التكرار النسبي = $\frac{\text{تكرار الفئة}}{\text{مجموع التكرارات}}$

الفئات	fi (التكرار)	التكرارات النسبية	التكرار المئوي
15 – 20	7	$\frac{7}{30} = 0.233$	$0.233 \times 100\% = 23.3\%$
21 – 26	6	$6/30 = 0.20$	$0.2 \times 100\% = 20\%$
27 – 32	4	$4/30 = 0.133$	13.3%
33 – 38	7	$7/30 = 0.233$	23.3%
39 – 44	3	$3/30 = 0.10$	10%
45 – 50	3	$3/30 = 0.10$	10%
المجموع	30	1	100%

- **التكرار المئوي = التكرار النسبي × ١٠٠%**
- **التكرار المتجمع الصاعد : جدول يحتوي على الحدود الفعلية العليا مع التكرار المتجمع**

الفئات الفعلية	التكرار المتجمع
اقل من 14.5	0
اقل من 20.5	7
اقل من 26.5	13
اقل من 32.5	17
اقل من 38.5	24
اقل من 44.5	27
اقل من 50.5	30

-

حقوق نسخ وطباعة هذا الملف محفوظة .
لا يجوز للمكتبات أو مراكز النسخ الطباعة دون الحصول على اذن من الناشر
لطلب الحصول عن هذا الاذن يرجى الاستفسار من الحساب الخاص بتويتر @e7sas_ud أو من صاحب موقع منتديات كوفي كوب

المحاضرة السادسة

تمثيل التوزيع التكراري

* طرق تمثيل التوزيع التكراري :

1)

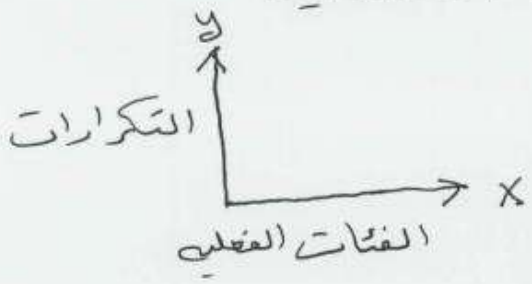

المدرج التكراري

نضع الحدود الفعلية على المحور الافقي كما ونضع التكرارات على المحور العمودي ومن ثم نقيم المستطيلات بحيث تكون قاعدتها تساوي طول الفئة وارتفاعها يساوي التكرار المقابل لهذه الفئة .

2)

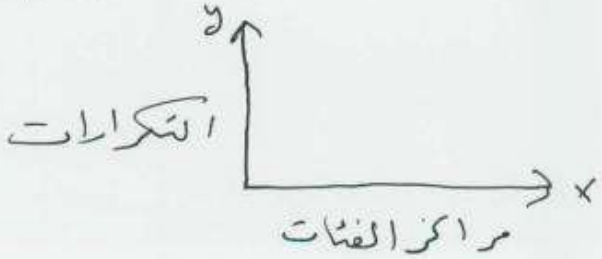

المضلع التكراري

نضع على المحور الافقي مراكز الفئات وعلى المحور العامودي التكراري .

حقوق نسخ وطباعة هذا الملف محفوظة .
لا يجوز للمكتبات أو مراكز النسخ الطباعة دون الحصول على اذن من الناشر
لطلب الحصول عن هذا الاذن يرجى الاستفسار من الحساب الخاص بتويتر @e7sas_ud أو من صاحب موقع منتديات كوفي كوب

٣) المنحنى التكراري

وهو نفس المضلع التكراري في رسمه والفارق الوحيد بينهما هو في طريقة التوصيل بين النقاط المتتالية بحيث هنا يكون بشكل منحنى .

٤)

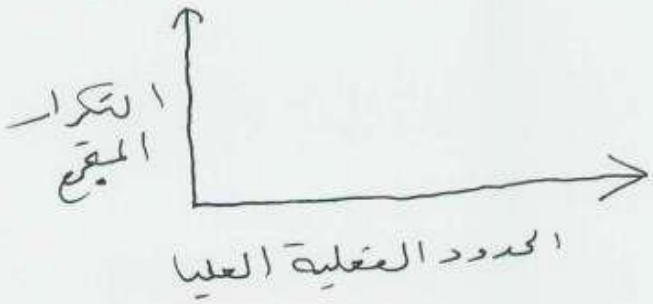

المضلع التكراري المتجمع الصاعد

٥)

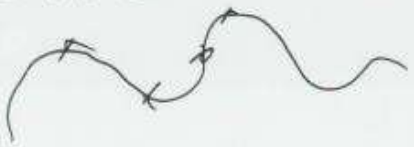

المنحنى التكراري المتجمع

هو نفسه المضلع التكراري المتجمع في طريقة رسمه والفرق الوحيد هو اننا نوصل بين النقاط بشكل منحنى .

حقوق نسخ وطباعة هذا الملف محفوظة . الفصل الثاني ١٤٣٨
لا يجوز للمكتبات أو مراكز النسخ الطباعة دون الحصول على اذن من الناشر
لطلب الحصول عن هذا الاذن يرجى الاستفسار من الحساب الخاص بتويتر @e7sas_ud أو من صاحب موقع منتديات كوفي كوب

١)

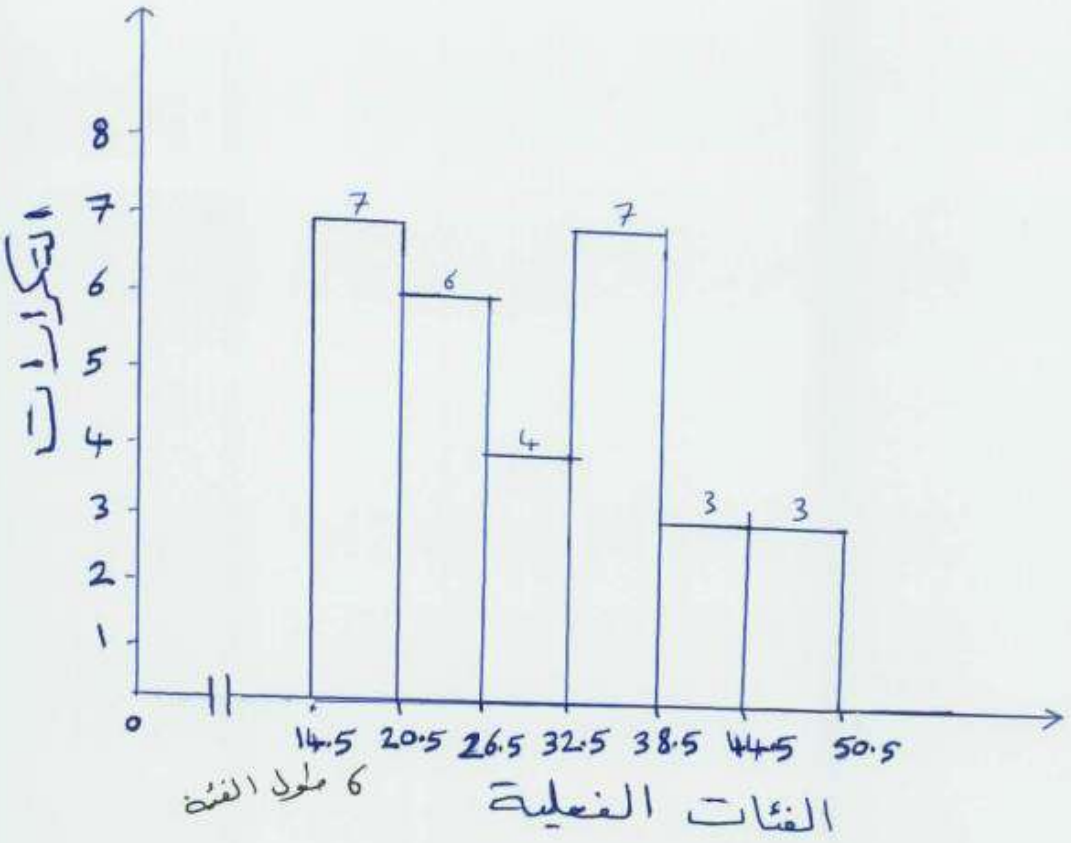

المدرج التكراري :

حقوق نسخ وطباعة هذا الملف محفوظة . الفصل الثاني ١٤٣٨
لا يجوز للمكتبات أو مراكز النسخ الطباعة دون الحصول على اذن من الناشر
لطلب الحصول عن هذا الاذن يرجى الاستفسار من الحساب الخاص بتويتر @e7sas_ud أو من صاحب موقع منتديات كوفي كوب

٢)

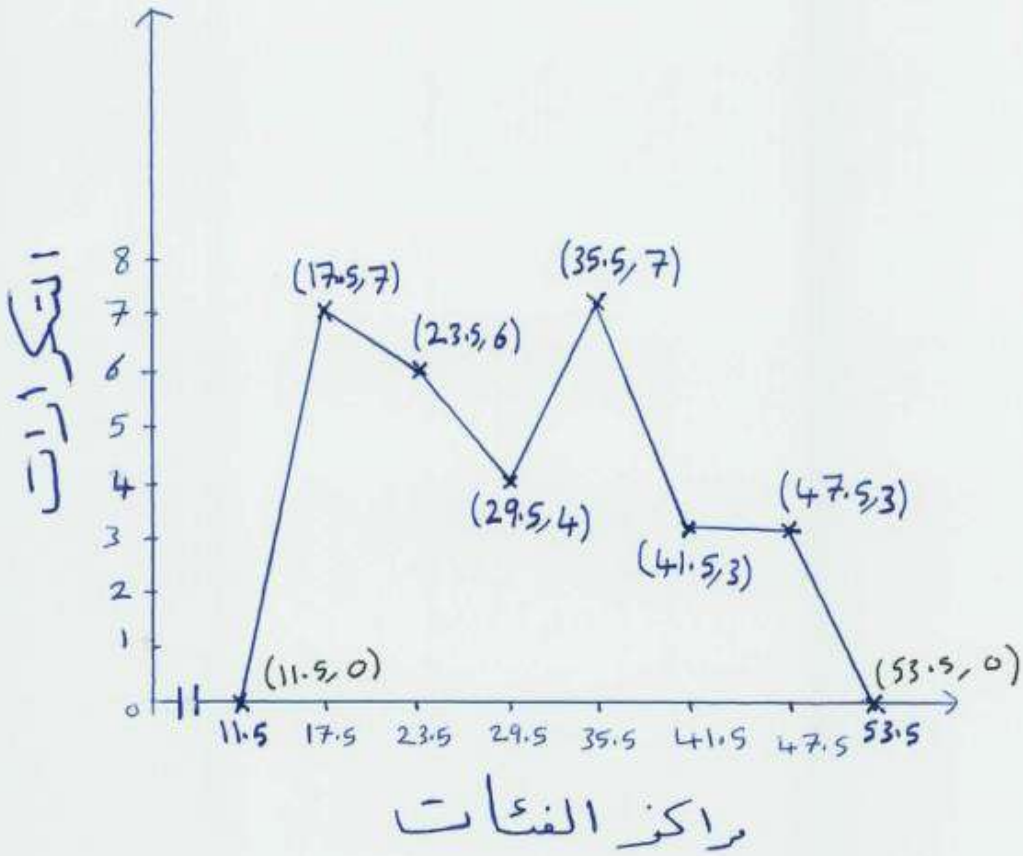

المضلع التكراري

حقوق نسخ وطباعة هذا الملف محفوظة .
لا يجوز للمكتبات أو مراكز النسخ الطباعة دون الحصول على اذن من الناشر
لطلب الحصول عن هذا الاذن يرجى الاستفسار من الحساب الخاص بتويتر @e7sas_ud أو من صاحب موقع منتديات كوفي كوب

٣)

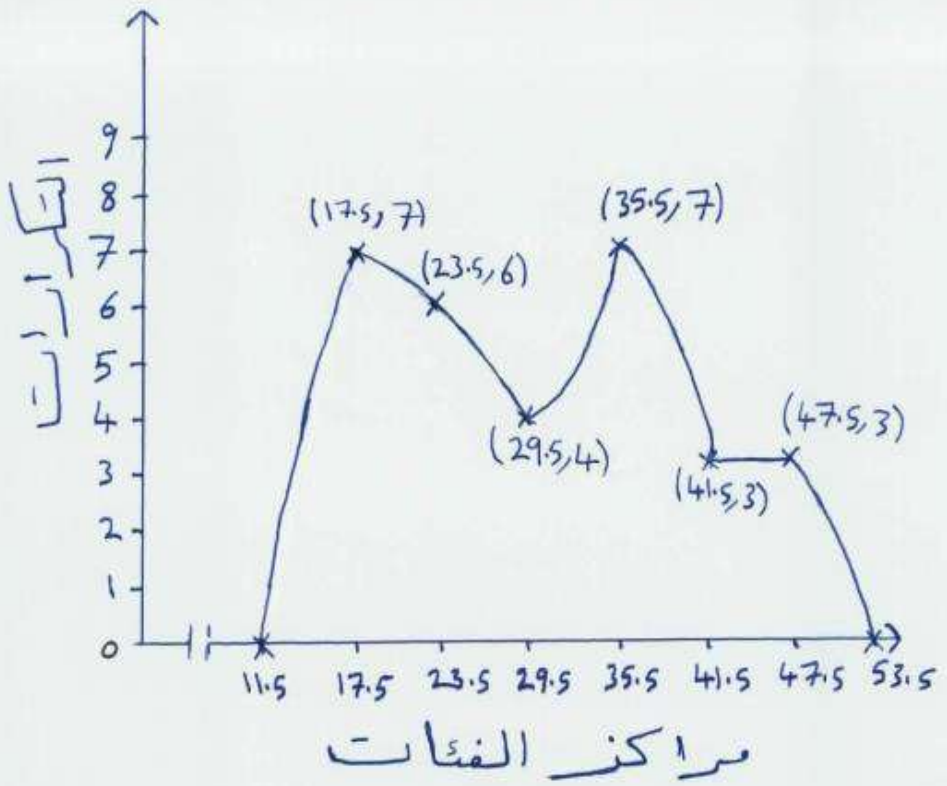

المنحنى التكراري

حقوق نسخ وطباعة هذا الملف محفوظة .
لا يجوز للمكتبات أو مراكز النسخ الطباعة دون الحصول على اذن من الناشر
لطلب الحصول عن هذا الاذن يرجى الاستفسار من الحساب الخاص بتويتر @e7sas_ud أو من صاحب موقع منتديات كوفي كوب

٤-

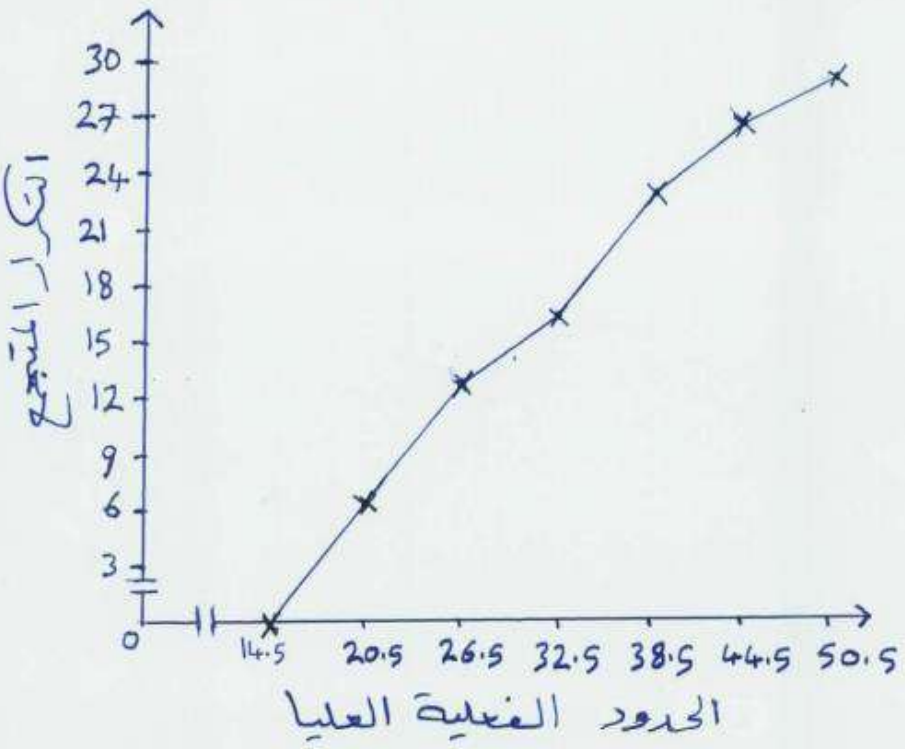

المضلع التكراري المتجمع الصاعد

حقوق نسخ وطباعة هذا الملف محفوظة .
لا يجوز للمكتبات أو مراكز النسخ الطباعة دون الحصول على اذن من الناشر
لطلب الحصول عن هذا الاذن يرجى الاستفسار من الحساب الخاص بتويتر @e7sas_ud أو من صاحب موقع منتديات كوفي كوب

* مقاييس النزعة المركزية

أ) بيانات مفردة اي غير مجمعة في توزيع تكراري.

ب) في توزيع تكراري.

ومن هذه المقاييس:

١) الوسط الحسابي: ($\bar{X}$)

تعريفاً: الوسط الحسابي للبيانات المفردة $X_1, X_2, \dots, X_n$ والتي عددها n هو

$$\bar{X} = \frac{X_1 + X_2 + \dots + X_n}{n} = \frac{\sum_{i=1}^{n} X_i}{n} \quad (*)$$

مثال:

$$\sum_{i=1}^{4} i = 1+2+3+4 =$$

$$\sum_{i=1}^{4} (i+3) = (1+3)+(2+3)+(3+3)+(4+3)$$
$$= 4+5+6+7 = 22$$

مثال: احسب الوسط الحسابي للبيانات

$$\begin{array}{cccccc} 2, & 5, & 1, & 0, & 6, & 7 \\ \downarrow & \downarrow & \downarrow & \downarrow & \downarrow & \downarrow \\ X_1 & X_2 & X_3 & X_4 & X_5 & X_6 \end{array}$$

$n = 6$

$$\bar{X} = \frac{\sum_{i=1}^{6} X_i}{6} = \frac{X_1 + X_2 + \dots + X_6}{6}$$
$$= \frac{2+5+1+0+6+7}{6}$$
$$= \frac{21}{6} = \boxed{3.5}$$

-7-

حقوق نسخ وطباعة هذا الملف محفوظة .
لا يجوز للمكتبات أو مراكز النسخ الطباعة دون الحصول على اذن من الناشر
لطلب الحصول عن هذا الاذن يرجى الاستفسار من الحساب الخاص بتويتر @e7sas_ud أو من صاحب موقع منتديات كوفي كوب

مثال: احسب الوسط الحسابي للبيانات

10, 15, 3, 7, 8, 11, 50

* من خصائص الوسط الحسابي انه يتأثر سريعاً من القيم الشاذة.

$$\bar{X} = \frac{10+15+3+7+8+11+50}{7}$$

$$= \frac{104}{7} = \boxed{14.857}$$

مثال: احسب الوسط الحسابي للبيانات السابقة بدون القيمة 50 اي للبيانات

10, 15, 3, 7, 8, 11,

الحل:

$$\bar{X} = \frac{10+15+3+7+8+11}{6}$$

$$= \frac{54}{6} = \boxed{9}$$

المذاكرة المبكرة ستجعل الطالب على وعي ببعض المعلومات التي تحتاج لتركيز

E7sas

حقوق نسخ وطباعة هذا الملف محفوظة . الفصل الثاني ١٤٣٨
لا يجوز للمكتبات أو مراكز النسخ الطباعة دون الحصول على اذن من الناشر
لطلب الحصول عن هذا الاذن يرجى الاستفسار من الحساب الخاص بتويتر @e7sas_ud أو من صاحب موقع منتديات كوفي كوب

المحاضرة السابعة

مبادئ الإحصاء

مقاييس النزعة المركزية

أ- البيانات مفردة (أي غير مجدولة) أي غير مفرغة في توزيع تكراري

ب- عندما تكون البيانات مفرغة في توزيع تكراري

١) الوسط الحسابي

أ) <u>مفردات</u>

تعريف : الوسط الحسابي للبيانات المفردة x_1، x_n ..... والتي عددها

$$\frac{\sum_{i=1}^{n} xi}{n}$$

$$\bar{x} = \frac{x1+x2+\cdots+xn}{n}$$

مثال : أحسب الوسط الحسابي للبيانات التالية 2.5.1.0.6.7

$$n = 6$$

$$\bar{x} = \frac{\sum_{i=1}^{6} x_i}{6} = \frac{x_1 + x_2 + \cdots + x_6}{6}$$

$$= \frac{2+5+1+0+6+7}{6}$$

$$= \frac{21}{6} = 3.5$$

ملاحظة : الوسط الحسابي يتأثر بالقيم الشاذة

مثال : أحسب الوسط الحسابي للبيانات التالية 10.15..3..7.8.11.100

$$\bar{x} = \frac{10+15+3+7+8+11+100}{7}$$

$$22 = \frac{154}{7}$$

مثال أحسب الوسط الحسابي للبيانات التالية 10.15..3..7.8.11.

$$\bar{x} = \frac{10+15+3+7+8+11}{6}$$

$$9 = \frac{54}{6}$$

حقوق نسخ وطباعة هذا الملف محفوظة . الفصل الثاني ١٤٣٨
لا يجوز للمكتبات أو مراكز النسخ الطباعة دون الحصول على اذن من الناشر
لطلب الحصول عن هذا الاذن يرجى الاستفسار من الحساب الخاص بتويتر @e7sas_ud أو من صاحب موقع منتديات كوفي كوب

٢) الوسيط

ونرمز له بالرمز M

تعريف : الوسيط في البيانات المفردة المرتبة ترتيباً تصاعدياً أو تنازلياً

هو القيمة التي تحجز تحتها ٥٠% من البيانات وبعدها ٥٠% من البيانات

أي هو القيمة المتوسطة للبيانات التي عددها فردياً وهو يساوي الوسط الحسابي للقيمتين المتوسطتين بين جميع البيانات عندما يكون عددها زوجياً .

مثال : أوجد الوسيط من بين البيانات التالية : 10.15..3..7.8.11.100

الحل : أولاً نرتب البيانات تصاعدياً ~~3.7.8.10.11.15.100~~

عدد البيانات فردي n=7

❖ الوسيط ه = 10

مثال : أحسب الوسيط للبيانات 10.15..3..7.8.11.

الحل : ~~3.7.~~_**8.10**.~~11.15~~.

$$M = \frac{8+10}{2}$$

$$= 9$$

ملاحظة : الوسيط لا يتأثر بالقيم الشاذة

مثال : أحسب الوسيط للبيانات التالية :

20.17.10.25.28.1000.2.8

الحل : نرتب البيانات

~~2.8.10~~.17.20~~.25.28.1000~~

$$M = \frac{17+20}{2}$$

$$\frac{37}{2}$$

$$= 18.5$$

حقوق نسخ وطباعة هذا الملف محفوظة .
لا يجوز للمكتبات أو مراكز النسخ الطباعة دون الحصول على اذن من الناشر
لطلب الحصول عن هذا الاذن يرجى الاستفسار من الحساب الخاص بتويتر @e7sas_ud أو من صاحب موقع منتديات كوفي كوب

٣) المنوال

تعريف : هو القيمة الأكثر تكراراً بما يجاورها من بيانات مرتبة تربياً تصاعدياً أو تنازليا

مثال : أوجد المنوال (المنولات) للبيانات التالية

5.7.5.3.4.5.5.6.7.9.9.10.9.5.9.9.5.9

الحل :

نرتب البيانات تصاعديا

3.4.5.5.5.5.5.5.6.7.7.9.9.9.9.9.9.10

المنوالات 5.9

ب) <u>البيانات في توزيع تكراري</u>

١- الوسط الحسابي

تعريف : كانت مراكز الفئات في التوزيع التكراري هي x_1، x_n .....

وكانت التكرارات المقابلة لها F_1 . F_2

فإن الوسط الحسابي لهذا التوزيع هو $\bar{x}=\frac{\sum xifi}{}$

حيث أن $n=\sum_i^h fi$

h = عدد الفئات

مثال : أحسب الوسط الحسابي للتوزيع التكراري التالي :

فئات	تكرار f_i	مراكز الفئات x_i	$x_i f_i$
3 – 7	10	5	50
8 – 12	2	10	20
13 – 17	5	15	75
18 – 22	7	20	140
23 – 27	6	25	150
Total	30		$\sum x_i f_i$ 435

$$\bar{x}=\frac{\sum xifi}{n}=$$

$$\frac{435}{30}=14.5$$

حقوق نسخ وطباعة هذا الملف محفوظة .
لا يجوز للمكتبات أو مراكز النسخ الطباعة دون الحصول على اذن من الناشر
لطلب الحصول عن هذا الاذن يرجى الاستفسار من الحساب الخاص بتويتر @e7sas_ud أو من صاحب موقع منتديات كوفي كوب

الوسيط ، المئينات ، الربيعات والعشيرات

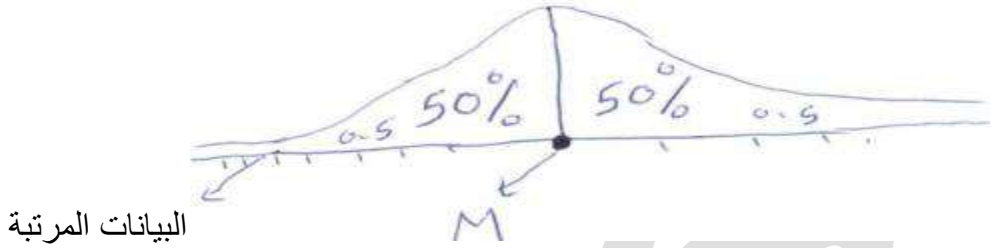

- **الوسيط MEDIAN (M)**

- المساحة تحت المنحنى تساوي ١

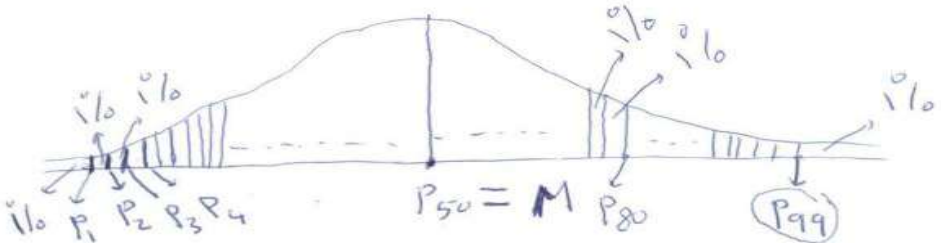

- **المئينات Percentiles (p)**

بحيث مجموع المساحات = 100%

P_1 : هي القيمة التي تحجز تحتها ١% من البيانات وبعدها ٩٩% من البيانات المرتبة .

P_K : هو القيمة التي تحجز تحتها k% من البيانات المرتبة وبعدها (100-k) % من البيانات المرتبة .

حيث k = 1.2.3.....99

وبحساب P_K نطبق القانون التالي :

$$P_K = a + \left(\frac{\frac{k}{100}\times n - N1}{\mathcal{F}}\right) \times \Delta$$

حيث أن :

a : الحد الأدنى الفعلي للفئة المئينية

K : المئين ونأخذ القيم من ١ إلى ٩٩

N : مجموع التكرارات أي

$$\sum_{i=1}^{n} fi$$

رتبة المئين $\frac{k}{100} \times n = k$

N1 : التكرار التراكمي الذي يسبق رتبة المئين

F : التكرار الأصلي للفئة المئينية

من العمود الثاني (عمود التكرارات)

Δ : طول الفئة في التوزيع التكراري

حقوق نسخ وطباعة هذا الملف محفوظة .
لا يجوز للمكتبات أو مراكز النسخ الطباعة دون الحصول على اذن من الناشر
لطلب الحصول عن هذا الاذن يرجى الاستفسار من الحساب الخاص بتويتر @e7sas_ud أو من صاحب موقع منتديات كوفي كوب

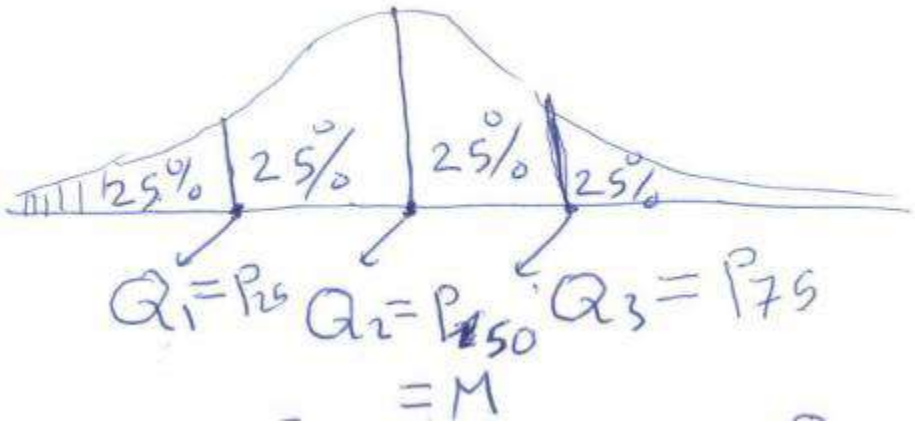

- **الربيعات (Q) quartiles**

Q1: هي القيمة التي تحجز تحتها ٢٥% من البيانات المرتبة والتي تحجز بعدها ٧٥% من البيانات

Q2: " " " " ٥٠% " " "
" " " ٥٠% " " "

Q3 : " " " " ٧٥% " " "
" " " " ٢٥% " " "

$Q1 = P_{25}$
$Q2 = P_{50} = M$
$Q3 = P_{75}$

حقوق نسخ وطباعة هذا الملف محفوظة . الفصل الثاني ١٤٣٨
لا يجوز للمكتبات أو مراكز النسخ الطباعة دون الحصول على اذن من الناشر
لطلب الحصول عن هذا الاذن يرجى الاستفسار من الحساب الخاص بتويتر @e7sas_ud أو من صاحب موقع منتديات كوفى كوب

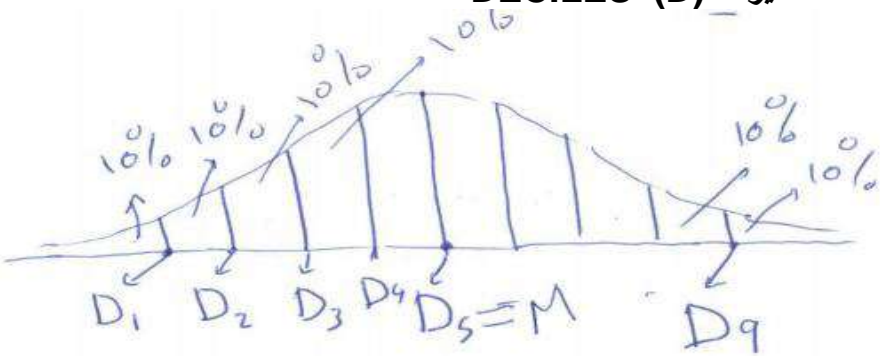

- **العشيرات (D) DECILES**

D_1: هي القيمة التي تحجز تحتها ١٥% من البيانات
المرتبة والتي تحجز بعدها ٩٥% من البيانات

D_2: " " " " ٢٠% " "
" " " " ٨٠% " "

D_9 : " " " " ٩٠% " "
" " " " ١٥% " "

$D_1 = P_{10}$ $D_2 = P_{20}$ $D_3 = P_{30}$ $D_4 = P_{40}$ $D_5 = P_{50}$

$D_6 = P_{60}$ $D_7 = P_{70}$ $D_8 = P_{80}$ $D_9 = P_{90}$

$D_5 = P_{50} = Q_2 = M$

مثال : في التوزيع التكراري التالي أوجد مايلي :

١- المئين 60 - P60
٢- الربيع الأول Q1
٣- العشير الخامس D5
٤- الوسيط M

الفئات	التكرارات f_i	الفئات الفعلية	التكرار التراكمي
3 - 7	5	2.5 - 7.5	5 → 7.5
8 - 12	7	7.5 - 12.5	12 → 18 → 15
13 - 17	10	12.5 - 17.5	22
18 - 22	4	17.5 - 22.5	26
23 - 27	4	22.5 - 27.5	30
Total	30 = n		

حقوق نسخ وطباعة هذا الملف محفوظة .
لا يجوز للمكتبات أو مراكز النسخ الطباعة دون الحصول على اذن من الناشر
لطلب الحصول عن هذا الاذن يرجى الاستفسار من الحساب الخاص بتويتر @e7sas_ud أو من صاحب موقع منتديات كوفى كوب

١- رتبة المئين ٦٠ =

$$= \frac{K}{100} \times n = \frac{60}{100} = \times 30 = 18$$

الفئة المئينية هي 17.5 - 12.5

$$P60 = (a + \frac{\frac{K}{100} \times n - N1}{F}) \Delta$$

$$= 12.5 + (\frac{18-12}{10}) \times 5$$

$$= 15.5$$

15.5 تحجز تحتها ٦٠% من البيانات وبعدها ٤٠%

٢- **الربيع الأول** ***Q1*** *Q1=P25*

رتبة المئين ٢٥

$$= \frac{25}{100} \times 30 = 7.5$$

الفئة المئينية هي 12.5 – 7.5

$$Q1 = P25 = 7.5 + (\frac{7.5-5}{7}) \times 5$$

$$= 7.5 + 1.786$$

$$= 9.286$$

معنى ذلك أن القيمة $Q1 = 9.286$ تحتجز تحتها ٢٥% من البيانات وبعدها ٧٥% من البيانات

٣- **العشير الخامس D5**

D5 = P50

رتبة المئين ٥٠

$$= \frac{50}{100} \times 30$$

الفئة المئينية هي 17.5 – 12.5

$$D5 = P50 = 12.5 + (\frac{15-12}{10}) \times 5$$

$$= 12.5 + 1.5 = 14$$

14 تحجز تحتها ٥٠% من البيانات وبعدها ٥٠%

٤- **الوسيط M**

M = D5 = P50 = **14**

من السؤال السابق

M = P50

Q3= P75	Q2= P50	Q1 = P25
D9= P90	D2= P20	D1=P10

حقوق نسخ وطباعة هذا الملف محفوظة .
لا يجوز للمكتبات أو مراكز النسخ الطباعة دون الحصول على اذن من الناشر
لطلب الحصول عن هذا الاذن يرجى الاستفسار من الحساب الخاص بتويتر @e7sas_ud أو من صاحب موقع منتديات كوفى كوب

- علم الاحصاء:

العلم الذي يهتم بطرق جمع وعرض وتحليل البيانات لاتخاذ

القرار المناسب بناءا على هذا التحليل.

اقسام علم الاحصاء:

١. الاحصاء الوصفي

٢. الاحصاء التحليلي (الاستقرائي)

الاحصاء الوصفي: هو العلم الذي يهتم بطرق جمع وعرض وتحليل البيانات ليتم وصفها.

الاحصاء التحليلي: يهتم بطرق اتخاذ القرار المناسب بناءا على هذا التحليل.

جمع البيانات: حتى نقوم بجمع البيانات فأننا لابد من سحب عينة من المجتمع:

طرق سحب العينات هي:

١ . العينة العشوائية البسيطة

٢ . العينة الطبقية.

٣ . العينة العنقودية

٤ .العينة المنتظمة

٥ . العينة المعيارية

- العينة العشوائية البسيطة نستخدمها في حالة المجتمع

متجانس ومعلوم حجمه.

- العينة الطبقية تستخدم في حالة المجتمع غير المتجانس

وغير معلوم حجمه.

- العينة العنقودية تستخدم عندما يكون المجتمع متجانس

وغير معلوم حجمه.

حقوق نسخ وطباعة هذا الملف محفوظة .
لا يجوز للمكتبات أو مراكز النسخ الطباعة دون الحصول على اذن من الناشر
لطلب الحصول عن هذا الاذن يرجى الاستفسار من الحساب الخاص بتويتر @e7sas_ud أو من صاحب موقع منتديات كوفي كوب

العينة الطبقية :

القانون

i: , $n_i = \frac{n}{N} N_i$ تمثل عدد الطبقات

من خصائص هذه الطريقة :

أن يكون المجتمع غير متجانس.

عدد أفراد المجتمع غير معلوم.

مثال: لحساب معدل دخل الفرد في مجتمع ما، قسم المجتمع الى اربعة مجتمعات جزئية حسب طبقات المجتمع وكانت حجوم هذه المجتمعات هي N1= 100, N2=400

N3=200 , N4=300، اذا اردنا سحب عينة حجمها 50

اوجد حجوم العينات الجزئية من كل مجتمع.

- الحل: حجم المجتمع الكلي يحسب كما يلي:
- **N1 + N2 + N3 + N4 = N = 1000**
- **ونستخدم القانون**
- $n_i = \frac{n}{N} N_i$
- فتكون الحجوم الجزئية للعينات كما يلي:

$$n_1 = \frac{n}{N} N_1 = \frac{50}{1000} 100 = 5$$

$$n_2 = \frac{n}{N} N_2 = \frac{50}{1000} 400 = 20$$

$$n_3 = \frac{n}{N} N_3 = \frac{50}{1000} 200 = 10$$

$$n_4 = \frac{n}{N} N_4 = \frac{50}{1000} 300 = 15$$

n1+n2+n3+n4= 5+20+10+15 = 50

وهذا هو المجموع الكلي للعينة من المجتمع الكلي

حقوق نسخ وطباعة هذا الملف محفوظة .
لا يجوز للمكتبات أو مراكز النسخ الطباعة دون الحصول على اذن من الناشر
لطلب الحصول عن هذا الاذن يرجى الاستفسار من الحساب الخاص بتويتر @e7sas_ud أو من صاحب موقع منتديات كوفي كوب

مثال: ابن التوزيع التكراري للبيانات التالية:
التي تمثل علامات 30 طالب في امتحان نهائي لمبادئ الاحصاء:

15, 21, 22, 25, 30, 35, 33, 18, 41, 42, 47
19, 26, 30, 29, 30, 38, 36, 35, [illegible]
17, 16, 21, 22, 32, 33, 35, 41, 45, 4

يتم بناء التوزيع حسب الخطوات التالية:

1) نحدد عدد الفئات وعادة تكون بين 5 و 15 في مثالنا لتكن عدد الفئات 6.

2) المدى = اكبر مشاهدة - اصغر مشاهدة

$= 47 - 15 = 32$

3) نجد طول الفئة (Δ) يقرأ دلتا

$$\text{طول الفئة} = \frac{\text{المدى}}{\text{عدد الفئات}}$$

$$\Delta = \frac{32}{6} = 5.333 \xrightarrow{\text{الادنى}} 6$$

التقريب دائما يكون الى الادنى.

حقوق نسخ وطباعة هذا الملف محفوظة .
لا يجوز للمكتبات أو مراكز النسخ الطباعة دون الحصول على اذن من الناشر
لطلب الحصول عن هذا الاذن يرجى الاستفسار من الحساب الخاص بتويتر @e7sas_ud أو من صاحب موقع منتديات كوفي كوب

$\Delta = 4.24768\overset{\text{الدعى}}{12} \simeq 4.25$

$\Delta = 6.33\overset{\frown}{3} \simeq 6.34$

الحد الادنى = 15

الحد الاعلى = الحد الادنى + Δ − وحدة دقة

$= 15 + 6 - 1 = 20$

∴ الفئة الاولى من التوزيع التكراري

15 − 20

وحدة الدقة تتناسب مع شكل البيانات

اذا كانت البيانات اعداد صحيحة كانت وحدة الدقة 1 .

واذا كانت البيانات ذات منزلة عشرية واحدة كانت وحدة الدقة تساوي 0.1

اذا كانت البيانات ذات منزلتين كانت وحدة الدقة هي 0.01

حقوق نسخ وطباعة هذا الملف محفوظة .
لا يجوز للمكتبات أو مراكز النسخ الطباعة دون الحصول على اذن من الناشر
لطلب الحصول عن هذا الاذن يرجى الاستفسار من الحساب الخاص بتويتر @e7sas_ud أو من صاحب موقع منتديات كوفي كوب

الفئات	تفريغ البيانات	التكرارات (f_i)
15 — 20	~~////~~ //	7
21 — 26	~~////~~ /	6
27 — 32	////	4
33 — 38	~~////~~ //	7
39 — 44	///	3
45 — 50	///	3
المجموع		$30 = \sum_{i=1}^{6} f_i =$

e7sas

حقوق نسخ وطباعة هذا الملف محفوظة .
لا يجوز للمكتبات أو مراكز النسخ الطباعة دون الحصول على اذن من الناشر
لطلب الحصول عن هذا الاذن يرجى الاستفسار من الحساب الخاص بتويتر @e7sas_ud أو من صاحب موقع منتديات كوفي كوب

مقاييس التشتت

مقاييس التشتت

١) **المدى range**

المدى = أكبر مشاهدة – أصغر مشاهدة

كما ويحسب من توزيع تكراري بـ
المدى = الحد الفعلي الأعلى للفئة الأخيرة – الحد الفعلي الأدنى للفئة الأولى

في حالة وجود قيم شاذة بين البيانات فإن حساب المدى لا يعطي معنى حقيقي ووسفي دقيق للبيانات
لذلك نلجأ لحساب المدى المئيني والمدى الربيعي كما يلي :
المدى المئيني = المئين ٩٠ – المئين ١٠
$=p90 - p10$

المدى الربيعي = الربيع الثالث – الربيع الأول
$= Q3 - Q1$

المدى من توزيع تكراري
المدى = مركز الفئة الأخيرة – مركز الفئة الأولى
المدى = الحد الأعلى للفئة الأخيرة – الحد الأدنى للفئة الأولى

مثال " أحسب المدى للتوزيع التكراري التالي :

فئات	تكرار fi	الحدود الفعلية	مراكز الفئات
4 – 9	4	3.5 – 9.5	6.5
10 – 15	10	9.5 – 15.5	12.5
16 – 21	5	15.5 – 21.5	18.5
22 – 27	6	21.5 – 27.5	24.5
28 – 33	5	27.5 – 33.5	30.5
	30		

الحل : المدى = الحد الفعلي الأعلى للفئة الأخيرة – الحد الفعلي الأدنى للفئة الأولى
$= 30.5 - 3.5 = 30$
المدى = $30.5 - 6.5$
$= 24$

حقوق نسخ وطباعة هذا الملف محفوظة .
لا يجوز للمكتبات أو مراكز النسخ الطباعة دون الحصول على اذن من الناشر
لطلب الحصول عن هذا الاذن يرجى الاستفسار من الحساب الخاص بتويتر @e7sas_ud أو من صاحب موقع منتديات كوفي كوب

٢) التباين (S^2)

تعريف : التباين للبيانات XN ..... XI هو

$$S^2 = \frac{\sum_{i=1}^{n}(x_i - \bar{x})^2}{n-1} = \frac{\left(\sum_{i=1}^{n} x_i^2 - n\bar{x}^2\right)}{n-1}$$

كما ويحسب من توزيع تكراري

$$S^2 = \frac{\sum_{i=1}^{h} f_i (x_i - \bar{x})^2}{n-1} = \frac{\left(\sum_{i=1}^{h} f_i x_i^2 - n\bar{x}^2\right)}{(n-1)}$$

حيث : Xi : تمثل مراكز الفئات في التوزيع التكراري

: $\bar{x}$ الوسط الحسابي للتوزيع التكراري

: n مجموع التكرارات أي

$$n = \sum^{h} fi$$

= H عدد الفئات

F_i تمثل التكرارات المقابلة لكل مركز فئة

٣) الإنحراف المعياري (s)

تعريف : الإنحراف المعياري هو الجذر ال تربيعي الموجب للتباين

$S = \sqrt{s2} \geq 0$

مثال : أحسب التباين والإنحراف المعياري للمشاهدات

2. 5 . 3 . 7 . 4

الحل

$$\bar{x} = \frac{\sum_{i=1}^{5} x_i}{5}$$

حقوق نسخ وطباعة هذا الملف محفوظة .
لا يجوز للمكتبات أو مراكز النسخ الطباعة دون الحصول على اذن من الناشر
لطلب الحصول عن هذا الاذن يرجى الاستفسار من الحساب الخاص بتويتر @e7sas_ud أو من صاحب موقع منتديات كوفي كوب

$$= \frac{2+5+3+7+4}{5}$$

$$= \frac{21}{5} = 4.2$$

$$\sum_{i=1}^{5} x_i^2 = (2)^2 + (5)^2 + (3)^2 + (7)^2 + (4)^2$$

$$= 4 + 25 + 9 + 49 + 16$$

$$= \boxed{103}$$

$$s^2 = \frac{\left(\sum_{i=1}^{5} x_i^2 - n\bar{x}^2\right)}{n-1} = \frac{103 - (5)(4.2)^2}{5-1}$$

$$= \frac{103 - 88.2}{4} = \boxed{3.7}$$

الانحراف المعياري :

$$s = \sqrt{s^2} = \sqrt{3.7} = \boxed{1.924}$$

مثال : أحسب التباين والإنحراف المعياري للتوزيع التكراري التالي :

الفئات	f_i *	x_i مركز الفئة	$x_i \times f_i$	$f_i \cdot x_i^2$
3-7	10	5	50	250
8-12	5	10	50	500
13-17	3	15	45	675
18-22	7	20	140	2800
23-27	5	25	125	3125
	$n=30$		410	7350 ✓

الحل :

$$\bar{x} = \frac{\sum_{i=1}^{h} x_i f_i}{n} = \frac{410}{30} = \boxed{13.67}$$

$$s^2 = \frac{\left(\sum_{i=1}^{h} f_i x_i^2 - n\bar{x}^2\right)}{n-1}$$

$$= \frac{\left(7350 - (30)(13.67)^2\right)}{30-1}$$

$$= \frac{7350 - 5606.067}{29} = \boxed{60.136}$$ التباين

* الانحراف المعياري : هو الجذر التربيعي الموجب للتباين

$$s = \sqrt{s^2} = \sqrt{60.136} = \boxed{7.7547}$$

حقوق نسخ وطباعة هذا الملف محفوظة .
لا يجوز للمكتبات أو مراكز النسخ الطباعة دون الحصول على اذن من الناشر
لطلب الحصول عن هذا الاذن يرجى الاستفسار من الحساب الخاص بتويتر @e7sas_ud أو من صاحب موقع منتديات كوفي كوب

٤) الانحراف المتوسط : MD

تعريف : الانحراف المتوسط للبيانات $X_1.....X_n$ هو

$$M.D = \frac{\sum_{i=1}^{n} |x_i - \bar{x}|}{n}$$

ويحسب الانحراف المتوسط من توزيع تكراري كما يلي :

$$M.D = \frac{\sum_{i=1}^{h} f_i |x_i - \bar{x}|}{n}$$

حيث : Xi : تمثل مراكز الفئات

$\bar{x}$ الوسط الحسابي للتوزيع التكراري

: n مجموع التكرارات

= H عدد الفئات

F_i تمثل التكرارات المقابلة لمراكز الفئات

$|-4| = 4$

$|-5| = 5$

$|5| = 5$

$\sum(xi - \bar{x}\ ) = 0$

مثال : أوجد الانحراف المتوسط للبيانات التالية

4,7,5,3,0

الحل :

$$M.D = \frac{\sum_{i=1}^{5} |x_i - \bar{x}|}{5}$$

$$\bar{x} = \frac{4+7+5+3+0}{5} = \frac{19}{5} = 3.8$$

x_i	$\lvert x_i - \bar{x} \rvert$
4	$\lvert 4 - 3.8 \rvert = \boxed{0.2}$
7	$\lvert 7 - 3.8 \rvert = \boxed{3.2}$
5	$\lvert 5 - 3.8 \rvert = \boxed{1.2}$
3	$\lvert 3 - 3.8 \rvert = \boxed{0.8}$
0	$\lvert 0 - 3.8 \rvert = \boxed{3.8}$
	9.2

$$md = \frac{9.2}{5} = 1.84$$

لا تتحدى إنساناً ليس لديه ما يخسره

E7sas

حقوق نسخ وطباعة هذا الملف محفوظة .
لا يجوز للمكتبات أو مراكز النسخ الطباعة دون الحصول على اذن من الناشر
لطلب الحصول عن هذا الاذن يرجى الاستفسار من الحساب الخاص بتويتر @e7sas_ud أو من صاحب موقع منتديات كوفي كوب

مقاييس التشتت

الانحراف المتوسط من توزيع تكراري

تعريف : الانحراف المتوسط لتوزيع تكراري مراكز الفئات فيه هي $x_1 \ldots x_h$ والتكرارات المقابلة لهذه المراكز هي $f_1 \ldots f_h$ هو

$$M.D = \frac{\sum_{i=1}^{h} |xi - \bar{x}| . fi}{n}$$

$\bar{x}$ الوسط الحسابي من توزيع تكراري

N مجموع التكرارات

مثال : أحسب الانحراف المتوسط للتوزيع التكراري التالي :

مثال: احسب الانحراف المتوسط للتوزيع التكراري التالي

فئات	التكرار fi	مركز الفئة Xi	fi Xi	$\|x_i - \bar{x}\|$	$\|x_i - \bar{x}\| . f_i$
3-7	10	5	50	8.67	86.7
8-12	5	10	50	3.67	18.35
13-17	3	15	45	1.33	3.99
18-22	7	20	140	6.33	44.31
23-27	5	25	125	11.33	56.65
Total	30		410		210

الفئات	fi التكرارات	Xi	Xi fi	$\|xi - \bar{x}\|$	$\|xi - \bar{x}\| \times fi$
3 - 7	10	$3 \cdot 7 = \frac{10}{2} = 5$	50	8.67	86.7
8 – 12	5	5 + 5 = 10	50	3.67	18.35
13 – 17	3	10 + 5 = 15	45	1.33	3.99
18 – 22	7	15 + 5 = 20	140	6.33	44.31
23 – 27	5	20 + 5 = 25	125	11.33	56.65
Total	30		410		210

$$\bar{X} = \frac{\sum_{i=1}^{h} fi \ xi}{n} = \frac{410}{30} = 13.67$$

$$M.D = \frac{210}{30} = 7$$

حقوق نسخ وطباعة هذا الملف محفوظة .
لا يجوز للمكتبات أو مراكز النسخ الطباعة دون الحصول على اذن من الناشر
لطلب الحصول عن هذا الاذن يرجى الاستفسار من الحساب الخاص بتويتر @e7sas_ud أو من صاحب موقع منتديات كوفي كوب

معامل التغير C.V

تعريف : معامل التغير لأي بيانات هو

$$C.V = \frac{S}{\bar{X}} \times 100\%$$

حيث أن S الإنحراف المعياري

$\bar{X}$ الوسط الحسابي

مثال : لو كان لدينا الإحصائيات التالية التي تمثل مجموعتين هي مايلي :

$\bar{X}_1 = 10$ $\bar{X}_2 = 10$

$S_1 = 4$ $S_2 = 8$

أي من المجموعتين أكبر تغيراً ؟

الحل :

$$C.V_1 = \frac{S1}{\bar{X}1} = \frac{4}{10} = 0.4 \times 100\% = 40\%$$

$$C.V_2 = \frac{S2}{\bar{X}2} = \frac{8}{10} = 0.8 \times 100\% = 80\%$$

المجموعة الثانية أكثر تغيراً

حقوق نسخ وطباعة هذا الملف محفوظة .
لا يجوز للمكتبات أو مراكز النسخ الطباعة دون الحصول على اذن من الناشر
لطلب الحصول عن هذا الاذن يرجى الاستفسار من الحساب الخاص بتويتر @e7sas_ud أو من صاحب موقع منتديات كوفي كوب

مثال: من التوزيع التكراري التالي، أوجد مايلي:

1. الوسيط
2. الربيع الثالث (Q3).
3. المئين 90 (P90)
4. العشير الاول (D1).
5. المدى المئيني.

الفئات	التكرارات	الفئات الفعلية	التكرار التراكمي
5 – 9	3	4.5 – 9.5	3
10 – 14	7	9.5 – 14.5	10
15 – 19	10	14.5 – 19.5	20
20 – 24	5	19.5 – 24.5	25
25 - 29	15	24.5 – 29.5	40
Total	40		

الحل:

1. **الوسيط (M= P50)**

رتبة المئين 50

$= k/100 \times n$

$= \frac{50}{100} \times 40 = 20$

الفئة المئينية هي 14.5 – 19.5

$M = P50 =$

الحد الفعلي الاعلى للفئة المئينية = 19.5

2. **الربيع الثالث (Q3)**

$Q3 = P75$

رتبة المئين 75

$= \frac{75}{100} \times 40 = 30$

الفئة المئينية هي 24.5 – 29.5

$Q3 = P75 = 24.5 + (\frac{30-25}{15}) \times 5 = 26.167$

حقوق نسخ وطباعة هذا الملف محفوظة . الفصل الثاني ١٤٣٨
لا يجوز للمكتبات أو مراكز النسخ الطباعة دون الحصول على اذن من الناشر
لطلب الحصول عن هذا الاذن يرجى الاستفسار من الحساب الخاص بتويتر @e7sas_ud أو من صاحب موقع منتديات كوفي كوب

3. **المئين 90 (P90)**

رتبة المئين 90

$= \frac{90}{100} \times 40 = 36$

الفئة المئينية هي 29.5 – 24.5

$Q3 = P75 = 24.5 + (\frac{36-25}{15}) \times 5 = 28.167$

4. **العشير الاول (D1= P10)**

رتبة المئين = 10

$= \frac{10}{100} \times 40 = 4$

الفئة المئينية هي 14.5 – 9.5

$D1 = P10 = 9.5 + (\frac{4-3}{7}) \times 5 = 11.1667$

5. **المدى المئيني** = المئين 90 – المئين 10

$= P90 - P10$

$= 28.1667 - 11.1667 = 17$

حقوق نسخ وطباعة هذا الملف محفوظة .
لا يجوز للمكتبات أو مراكز النسخ الطباعة دون الحصول على اذن من الناشر
لطلب الحصول عن هذا الاذن يرجى الاستفسار من الحساب الخاص بتويتر @e7sas_ud أو من صاحب موقع منتديات كوفي كوب

مثال: أحسب التباين ، الانحراف المعياري والانحراف المتوسط للتوزيع التالي:

الفئات	التكرارات fi	Xi	Xi fi	$fi\,xi^2$	$\lvert xi-\bar{x}\rvert$	$\lvert xi-\bar{x}\rvert \times fi$
10 - 14	12	12	144	1728	10.4	124.8
15 - 19	9	17	153	2601	5.4	48.6
20 - 24	8	22	176	3872	0.4	3.2
25 - 29	5	27	135	3645	4.6	23
30 - 34	16	32	512	16384	9.6	153.6
Total	50		1120	28230		353.2

h = 5 , n = 50

$$\bar{x} = \frac{\sum xi\,fi}{h} = \frac{1120}{50} = 22.4$$

$$s^2 = \frac{\left(\sum_{i=1}^{h} fi\,xi^2 - n\bar{x}^2\right)}{n-1} = \frac{28230 - 50(22.4)^2}{50-1}$$

$$\frac{28230 - 25088}{49} = 64.122$$

الانحراف المعياري :

$$s = \sqrt{s^2} = \sqrt{64.122} \cong 8.008$$

الانحراف المتوسط :

$$M.D = \frac{\sum_{i=1}^{h} \lvert xi-\bar{x}\rvert fi}{n} = \frac{353.2}{50} = 7.064$$

معامل التغير لهذا التوزيع

$$C.V = \frac{S}{\bar{X}}\,100\%$$

$$= \frac{8.008}{22.4} = 0.3575 \times 100\% = 35.78\%$$

ليست الشجاعة أن تقول ما تعتقد ، إنما الشجاعة أن تعتقد كل ما تقول

E7sas

حقوق نسخ وطباعة هذا الملف محفوظة .
لا يجوز للمكتبات أو مراكز النسخ الطباعة دون الحصول على اذن من الناشر
لطلب الحصول عن هذا الاذن يرجى الاستفسار من الحساب الخاص بتويتر @e7sas_ud أو من صاحب موقع منتديات كوفي كوب

الارتباط والانحدار

- **وحدة الارتباط و الانحدار: -**

- **الارتباط:**

هو معنى في حالة وجود متغيرين أو بعدين و اللذين سنرمز لهما بالرموز x , y , حيث x تشير إلى متغير معين و y تشير إلى متغير آخر.

- **أمثلة:**

1- دراسة هل هنالك تأثير في علامة الطالب في الثانوية العامة على علامته في الجامعة.

X : متغير يشير إلى علامة الطالب في الثانوية.

Y : متغير يشير إلى علامة الطالب في الجامعة.

- البيانات في هذه الدراسة سوف تكون على شكل أزواج مرتبة.

- مثال : مدى تأثير الطول على الوزن و هل هنالك علاقة بينهما ؟

X : متغير يمثل الطول ويسمى المتغير المستقل.

Y : متغير يمثل الوزن ويسمى المتغير التابع.

تكون البيانات على شكل أزواج مرتبة أي : (x1 , y2) , (x2 , y2) , ... , (xn , yn)

حيث n هي عدد الأشخاص في العينة.

حقوق نسخ وطباعة هذا الملف محفوظة .
لا يجوز للمكتبات أو مراكز النسخ الطباعة دون الحصول على اذن من الناشر
لطلب الحصول عن هذا الاذن يرجى الاستفسار من الحساب الخاص بتويتر @e7sas_ud أو من صاحب موقع منتديات كوفي كوب

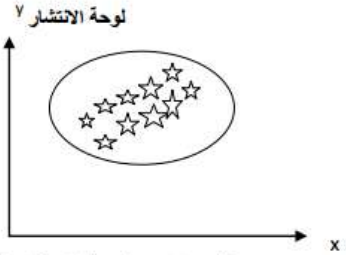

- **لوحة الانتشار: -**

هي عبارة عن خطين متعامدين محور x و محور y

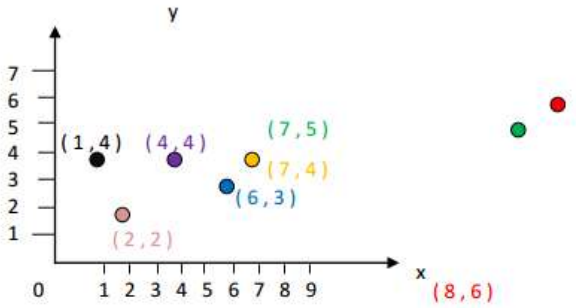

- مثال : ارسم لوحة الانتشار للبيانات:

X	8	1	6	4	7	7	2
y	6	4	3	4	5	4	2

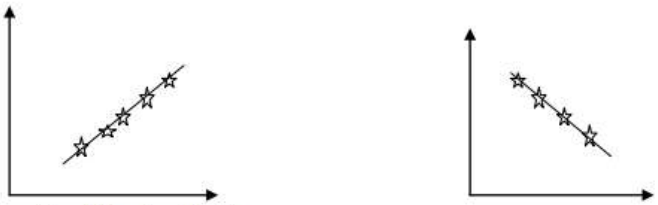

ارتباط خطي كامل سالب

ارتباط موجب كامل

- حتى نجد أن هنالك ارتباط بين متغيرين مثل x , y تستطيع معرفة ذلك من خلال حساب معاملات الارتباط و اللذين هما:

1- معامل ارتباط بيرسون.

2- معامل ارتباط بيرمان للرتب.

e7sas

حقوق نسخ وطباعة هذا الملف محفوظة .
لا يجوز للمكتبات أو مراكز النسخ الطباعة دون الحصول على اذن من الناشر
لطلب الحصول عن هذا الاذن يرجى الاستفسار من الحساب الخاص بتويتر @e7sas_ud أو من صاحب موقع منتديات كوفي كوب

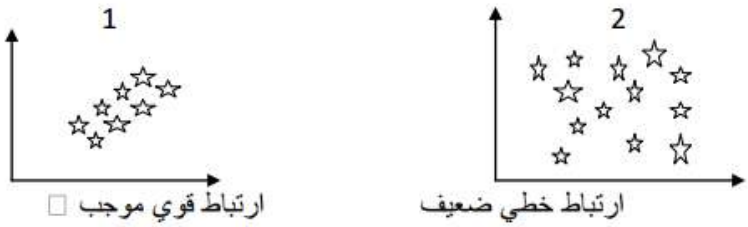

من خلال لوحتي الانتشار فأننا نلاحظ ان الارتباط في اللوحة 1 اقوى من الانتشار في اللوحة 2

- حتى نجد أن هنالك ارتباط بين متغيرين مثل x , y تستطيع معرفة ذلك من خلال حساب معاملات الارتباط و اللذين هما:

1- معامل ارتباط بيرسون.

2- معامل ارتباط بيرمان للرتب.

1- معامل ارتباط بيرسون:

تعريف : هو معامل ارتباط بيرسون لـ n من الأزواج المرتبة (x1 , x2) , ... , (xn , yn) هو

$$r = \frac{\sum_{i=1}^{n} x\,y - n\,\bar{x}\,\bar{y}}{\sqrt{\sum_{i=1}^{n} x^2 - n\,\bar{x}^2}\sqrt{\sum_{i=1}^{n} y^2 - n\,\bar{y}^2}}$$

حيث أن:

$\bar{x}$: الوسط الحسابي للبيانات x1 , x2 , ... , xn .

$\bar{y}$: الوسط الحسابي للبيانات y1 , y2 , ... , yn .

n : عدد الأزواج المرتبة.

- مثال :اوجد معامل ارتباط بيرسون بين المتغيرين x , y حيث تكون قيمهم كما في الجدول التالي:

حقوق نسخ وطباعة هذا الملف محفوظة .
لا يجوز للمكتبات أو مراكز النسخ الطباعة دون الحصول على اذن من الناشر
لطلب الحصول عن هذا الاذن يرجى الاستفسار من الحساب الخاص بتويتر @e7sas_ud أو من صاحب موقع منتديات كوفي كوب

x	y	$x \times y$	x^2	y^2
8	6	48	64	36
1	4	4	1	16
6	3	18	36	9
4	4	16	16	16
7	5	35	49	25
7	4	28	49	16
2	2	4	4	4
35	28	153	219	122

□ الأعمدة

أحنا نستنتجها.

$$\bar{x} = \frac{\sum x}{n} = \frac{35}{7} = 5$$

$$\bar{y} = \frac{\sum y}{n} = \frac{28}{7} = 4$$

$$r = \frac{153 - 7\,(5)(4)}{\sqrt{219 - 7\,(5)^2}\sqrt{122 - 7\,(4)^2}} = \frac{153 - 140}{\sqrt{44}\sqrt{10}} = \frac{13}{\sqrt{144}\sqrt{10}} = 0.62$$

وصف قوة الارتباط : قوي موجب (طردي)

2- معامل ارتباط سبيرمان للرتب:

يعرف قانون معامل الارتباط للرتب معامل سبيرمان كما يلي:

$$rs = 1 - \frac{6\sum d^2 i}{n\,(n^2 - 1)}$$

- حيث أن:

n : عدد الأزواج المرتبة (x , y) .

d : الفرق بين رتب x و رتب y .

يستعمل هنا المعامل عندما تكون n عدد الأزواج المرتبة , بين 25 و 30 .

أن يحب المرء يعني أنه يتمتع، في حين أنه يتمتع إذا كان محبوباً

e7sas

حقوق نسخ وطباعة هذا الملف محفوظة .
لا يجوز للمكتبات أو مراكز النسخ الطباعة دون الحصول على اذن من الناشر
لطلب الحصول عن هذا الاذن يرجى الاستفسار من الحساب الخاص بتويتر @e7sas_ud أو من صاحب موقع منتديات كوفي كوب

الارتباط والإنحدار

مثال : احسب معامل سبيرمان للارتباط بالرتب بين المعدلات التالية لعشرة طلاب في شهادة الدراسة الثانوية و الفصل الجامعي الأول:

معدل الطالب في شهادة الثانوية x	77	85	79	88	93	86	94	90	87	89
	(10)	(8)	(9)	(5)	(2)	(7)	(1)	(3)	(6)	(4)
معدل الطالب في نهاية الفصل الجامعي y	61	72	65	71	80	74	82	81	76	78
	(10)	(7)	(9)	(8)	(3)	(6)	(1)	(2)	(5)	(4)

الحل :

- نرتب المعدلات x بحيث نعطي الرتبة (1) لأعلى معدل من بين معدلات x و هكذا للبقية .
- نرتب المعدلات y بحيث نعطي الرتبة (1) لأعلى معدل من بين معدلات y و هكذا للبقية .

رتب x	رتب y	الفرق بين الرتب (d)	d^2
10	10	0	0
8	7	1	1
9	9	0	0
5	8	-3	9
2	3	-1	1
7	6	1	1
1	1	0	0
3	2	1	1
6	5	1	1
4	4	0	0
Total			14

$$rs = 1 - \frac{6\sum d^2 i}{n\,(n^2-1)} = 1 - \frac{6\,(14)}{10\,(10^2-1)} = 1 - \frac{84}{990} = 1 - 0.085 = 0.915$$

وصف قوة الارتباط: قوي جدا موجب (طردي)

حقوق نسخ وطباعة هذا الملف محفوظة .
لا يجوز للمكتبات أو مراكز النسخ الطباعة دون الحصول على اذن من الناشر
لطلب الحصول عن هذا الاذن يرجى الاستفسار من الحساب الخاص بتويتر @e7sas_ud أو من صاحب موقع منتديات كوفي كوب

نلاحظ في المثال السابق عدم ظهور معدلات متساوية.

في حالة وجود بيانات متساوية فيكون تعيين الرتب لهذه البيانات كما يلي:

1. نرتب البيانات كما لو أن ليس فيها بيانات متساوية.
2. نأخذ الوسط الحسابي لرتب كل مجموعة من البيانات المتساوية و نعتبر هذا الوسط الحسابي رتبة كل بيان في هذه المجموعة.

مثال : عين الرتب للعلامات التالية:

63 , 70 , 79 , 63 , 70 , 63 , 57 , 53 , 57 , 45 , 65

7 , 3 , 1 , 6 , 2 , 5 , 8 , 10 , 9 , 11 , 4

نلاحظ أن القيمة 70 مكررة مرتين لذلك نأخذ الوسط الحسابي لرتبها الأولية فتكون رتبة 70 هي:

رتبة 70 هي 3 , 2 فنأخذ وسطهما الحسابي أي:

$$\frac{2+3}{2} = \frac{5}{2} = 2.5$$

فتكون رتب 70 هو 2.5 .

- القيمة 63 مكررة ثلاث مرات ورتبها الأولية هي 7 , 6 , 5 , فيكون وسطهم هو $\frac{5+6+7}{3} = \frac{18}{3} = 6$.

رتبة 63 هو 6 .

- كذلك القيمة 57 لها الرتب الأولية 9 , 8 وسطهم هو $\frac{8+9}{2} = 8.5$.

حقوق نسخ وطباعة هذا الملف محفوظة .
لا يجوز للمكتبات أو مراكز النسخ الطباعة دون الحصول على اذن من الناشر
لطلب الحصول عن هذا الاذن يرجى الاستفسار من الحساب الخاص بتويتر @e7sas_ud أو من صاحب موقع منتديات كوفي كوب

الرتبة	العلامة
6	63
2.5	70
1	79
6	63
2.5	70
6	63
8.5	57
10	53
8.5	57
11	45
4	65

- **خصائص معامل الارتباط (r) :-**

1- إذا كانت قيمة معامل الارتباط r = 1 فإننا نصف الارتباطين x , y بأنه ارتباط خطي موجب كامل.

2- إذا كانت r = -1 كان الارتباط ارتباط خطي سالب كامل.

معنى موجب : أي كلما زادت قيمة المتغير x زادت قيمة المتغير y اي العلاقة طردية

معنى سالب : أي كلما زادت x نقصت y أي **العلاقة عكسية** .

حقوق نسخ وطباعة هذا الملف محفوظة .
لا يجوز للمكتبات أو مراكز النسخ الطباعة دون الحصول على اذن من الناشر
لطلب الحصول عن هذا الاذن يرجى الاستفسار من الحساب الخاص بتويتر @e7sas_ud أو من صاحب موقع منتديات كوفي كوب

3- نصف قوة الارتباط عندما $r \neq \pm 1$ كما يلي:

الوصف r	
قوي جداً موجب قوي جداً سالب	$0.9 \leq r < 1$ $-1 < r \leq 0.9$
قوي موجب قوي سالب	$0.5 \leq r < 0.9$ $-0.9 < r \leq -0$
ضعيف موجب ضعيف سالب	$0 < r < 0.5$ $-0.5 < r < 0$
لا يوجد ارتباط	$r = 0$

الوصف	r
ضعيف موجب (طردي)	0.45
ارتباط قوي سالب (عكسي)	-0.82
ارتباط ضعيف سالب	-0.20
ارتباط قوي جدا سالب	-0.923
ارتباط ضعيف جدا موجب	0.002
ارتباط قوي سالب	-0.71
ارتباط قوي موجب	0.55

كلما ازداد حبنا تضاعف خوفنا من الاساءة إلى من نحب.

e7sas

حقوق نسخ وطباعة هذا الملف محفوظة .
لا يجوز للمكتبات أو مراكز النسخ الطباعة دون الحصول على اذن من الناشر
لطلب الحصول عن هذا الاذن يرجى الاستفسار من الحساب الخاص بتويتر @e7sas_ud أو من صاحب موقع منتديات كوفي كوب

أسئلة مراجعة

أذا أعطيت البيانات المفردة التالية

4 . 6 .1.2.10.7.5

X1.x2

إحسب مايلي :

١- الوسط الحسابي

$$\bar{x} = \frac{\sum \times}{8}$$

$$\frac{4+6+1+2+10+7+5}{7} = \frac{35}{7} = 5$$

٢- الوسيط M

الوسيط هو القيمة المتوسطة بين البيانات المرتبة

أي هو القيمة التي تحتجز ٥٠% وبعدها ٥٠% من البيانات

الحل :

أولاً نرتب

1 . 2 . 4 . 5 . 6 . 7 . 10

M = 5

رتبة الوسيط هي : ٤

٣- المدى

أكبر مشاهدة – أصغر مشاهدة

١٠ – ١ = ٩

حقوق نسخ وطباعة هذا الملف محفوظة .
لا يجوز للمكتبات أو مراكز النسخ الطباعة دون الحصول على اذن من الناشر
لطلب الحصول عن هذا الاذن يرجى الاستفسار من الحساب الخاص بتويتر @e7sas_ud أو من صاحب موقع منتديات كوفي كوب

٤- التباين S^2

④ التباين (S^2).

$$S^2 = \frac{\left(\sum_{i=1}^{n} x_i^2 - n(\bar{x})^2\right)}{n-1}$$

$\bar{x} = 5$ من الفرع الاول.

$n = 7$ عدد البيانات

مجموع المربعات

$$\sum x^2 = 4^2 + 6^2 + 1^2 + 2^2 + 10^2 + 7^2 + 5^2$$
$$= 16 + 36 + 1 + 4 + 100 + 49 + 25$$
$$= \boxed{231}$$

نعوض بـ S^2

$$S^2 = \frac{231 - (7)(5)^2}{7-1}$$
$$= \frac{231 - 175}{6} = \boxed{9.33}$$

٥- الانحراف المعياري S

هو الجذر التربيعي الموجب للتباين

$$S = \sqrt{S^2} = \sqrt{9.33} = 3.05$$

٦- معامل التغير C.V

$$C.V = \frac{s}{x} \times 100\%$$

$$\frac{3.5}{5} = 0.611 \times 100\% = 61.1\%$$

٧- الإنحراف المتوسط MD

حقوق نسخ وطباعة هذا الملف محفوظة .
لا يجوز للمكتبات أو مراكز النسخ الطباعة دون الحصول على اذن من الناشر
لطلب الحصول عن هذا الاذن يرجى الاستفسار من الحساب الخاص بتويتر @e7sas_ud أو من صاحب موقع منتديات كوفي كوب

$$MD = \frac{\sum_{i=1}^{n} |x_i - \bar{x}|}{n}$$

$\bar{x} = 5$ من الفرع الاول.

$$MD = \frac{|4-5| + |6-5| + |1-5| + |2-5| + |10-5| + |7-5| + |5-5|}{7}$$

$$= \frac{1+1+4+3+5+2+0}{7}$$

$$= \frac{16}{7} = \boxed{2.286}$$

e7sas

مثال: ② اذا اعطينا التوزيع التكراري التالي فاوجد ما يليه.

فئات	f_i	مركز الفئة $\bar{x}$	xf	$x^2 f$	$\lvert x-\bar{x}\rvert$	$\lvert x-\bar{x}\rvert f$
3-7	14	5	70	350	2	28
8-12	4	10	40	400	3	12
13-17	2	15	30	450	8	16
Total	20		140	1200		56

$n =$

e7sas

حقوق نسخ وطباعة هذا الملف محفوظة .
لا يجوز للمكتبات أو مراكز النسخ الطباعة دون الحصول على اذن من الناشر
لطلب الحصول عن هذا الاذن يرجى الاستفسار من الحساب الخاص بتويتر @e7sas_ud أو من صاحب موقع منتديات كوفي كوب

1) احسب الوسط الحسابي لهذا التوزيع :

$$\bar{x} = \frac{\sum xf}{n} = \frac{140}{20} = \boxed{7}$$

x : مراكز الفئات

f : التكرار

$n = \sum f$: مجموع التكرارات

2) التباين (s^2)

$$s^2 = \frac{\left(\sum x^2 f - n\bar{x}^2\right)}{n-1}$$

$$= \frac{\left(1200 - (20)(7)^2\right)}{20-1}$$

$$= \frac{1200 - 980}{19} = \frac{220}{19} = \boxed{11.579}$$

e7sas

حقوق نسخ وطباعة هذا الملف محفوظة .
لا يجوز للمكتبات أو مراكز النسخ الطباعة دون الحصول على اذن من الناشر
لطلب الحصول عن هذا الاذن يرجى الاستفسار من الحساب الخاص بتويتر @e7sas_ud أو من صاحب موقع منتديات كوفي كوب

3) الانحراف المعياري S

$$S = \sqrt{S^2} = \sqrt{11.579}$$

$$= \boxed{3.4}$$

4) معامل التغير C.V

$$C.V = \frac{S}{\bar{X}} = \frac{3.4}{7}$$

$$= 0.4857 \times 100\%$$

$$= 48.57\%$$

5) الانحراف المتوسط M.D

$$MD = \frac{\sum |x_i - \bar{x}| f_i}{n}$$

$$= \frac{56}{20} = \boxed{2.8}$$

e7sas

6) الوسيط (M) نحوله الى المئين 50 .

$$M = P_{50}$$

رتبة المئين 50 =

$$= \frac{50}{100} \times 20 = 10$$

الفئات الفعلية	التكرار التراكمي
2.5 — 7.5	14 → 10 → 15
7.5 — 12.5	18
12.5 — 17.5	20

حقوق نسخ وطباعة هذا الملف محفوظة .
لا يجوز للمكتبات أو مراكز النسخ الطباعة دون الحصول على اذن من الناشر
لطلب الحصول عن هذا الاذن يرجى الاستفسار من الحساب الخاص بتويتر @e7sas_ud أو من صاحب موقع منتديات كوفي كوب

∴ الفئة المئينية (الوسيطية) هي 2.5 – 7.5

$$M = P_{50} = a + \left(\frac{\frac{50}{100} \times n - N_1}{f}\right) \Delta$$

$$= 2.5 + \left(\frac{10 - 0}{14}\right) 5$$

$$= 2.5 + 3.57143 = \boxed{6.07143}$$

7) الربيع الثالث Q_3 .

$$Q_3 = P_{75}$$

رتبة المئين $= 75$

$$= \frac{75}{100} \times 20 = 15$$

∴ الفئة المئينية هي 7.5 – 12.5

$$Q_3 = P_{75} = 7.5 + \left(\frac{15 - 14}{4}\right) 5$$

$$= 7.5 + 1.25 = \boxed{8.75}$$

8) المدى = الحد الاعلى الفعلي للفئة الاخيرة – الحد الادنى الفعلي للفئة الاولى

$$= 17.5 - 2.5 = \boxed{15}$$

حقوق نسخ وطباعة هذا الملف محفوظة .
لا يجوز للمكتبات أو مراكز النسخ الطباعة دون الحصول على اذن من الناشر
لطلب الحصول عن هذا الاذن يرجى الاستفسار من الحساب الخاص بتويتر @e7sas_ud أو من صاحب موقع منتديات كوفي كوب

١- إذا أعطيت جدول التوزيع التكراري التالي أجب عما يلي :

فئات	التكرار f	الفئات الفعلية	التكرار المتجمع
5 – 9	10	4.5 – 9.5	10 ← 10 → 5
10 – 14	6	9.5 – 14.5	16 ← 16
15 – 19	4	14.5 – 19.5	20
Total	20		

e7sas

١- أوجد الوسيط (M)

الحل : $M = P_{50}$

رتبة الوسيط أو المئين ٥٠ = $\frac{50}{100} \times 20 = 10$

بما أن رتبة المئين ١٠ وهي أحدى التكرارات المتجمعة لذلك يكون :

الحد الفعلي الأعلى للفئة المقابلة لـ 10

= 9.5

٢- أوجد الربيع الأول Q_1

$Q_1 = P_{25}$

رتبة المئين ٢٥ =

$\frac{25}{10} \times 10 - 5$

الفئة المئينية هي

(4.5 – 9.5)

$P_{25} = 4.5 + \left(\frac{5-0}{10}\right)5 = 4.5 + 2.5 = \boxed{7}$

حقوق نسخ وطباعة هذا الملف محفوظة .
لا يجوز للمكتبات أو مراكز النسخ الطباعة دون الحصول على اذن من الناشر
لطلب الحصول عن هذا الاذن يرجى الاستفسار من الحساب الخاص بتويتر @e7sas_ud أو من صاحب موقع منتديات كوفي كوب

تمرين ١ : أذا أعطيت البيانات التالية

10 . 7 .0.2.4.1.6.10

أوجد

٨- الوسط الحسابي

$$\bar{x} = \frac{\sum x}{8}$$

$$\frac{10+7+0+2+4+1+6+10}{8} = \frac{40}{8} = 5$$

٩- التباين S^2

الحل :

$$S^2 = \frac{\sum x^2 - n(\bar{x})^2}{n-1}$$

$$\sum x^2 = (10)^2 + 7^2 + 0^2 + 2^2 + 4^2 + 1^2 + 6^2 + 10^2$$

$$= 100 + 49 + 0 + 4 + 16 + 1 + 36 + 100$$

$$= 306$$

$$S^2 = \frac{306 - 8(5)^2}{8-1} = \frac{306 - 200}{7}$$

$$= \frac{106}{7} = 15.143$$

حقوق نسخ وطباعة هذا الملف محفوظة .
لا يجوز للمكتبات أو مراكز النسخ الطباعة دون الحصول على اذن من الناشر
لطلب الحصول عن هذا الاذن يرجى الاستفسار من الحساب الخاص بتويتر @e7sas_ud أو من صاحب موقع منتديات كوفي كوب

١٠- الإنحراف المتوسط

$$M.D = \frac{\sum |x-\bar{x}|}{n} = \frac{\sum |x-5|}{8}$$

$$= \frac{|10-5|+|7-5|+|0-5|+|2-5|+|4-5|+|1-5|+|6-5|+|10-5|}{8}$$

$$= \frac{5+2+5+3+1+4+1+5}{8}$$

$$= \frac{26}{8} = \boxed{3.25}$$

e7sas

الجمال بلا طيبة ،،، لا يساوي شيئاً
e7sas

حقوق نسخ وطباعة هذا الملف محفوظة .
لا يجوز للمكتبات أو مراكز النسخ الطباعة دون الحصول على اذن من الناشر
لطلب الحصول عن هذا الاذن يرجى الاستفسار من الحساب الخاص بتويتر @e7sas_ud أو من صاحب موقع منتديات كوفي كوب

الواجب الأول لمقرر مبادئ الإحصاء -١٤٣٨

المستوى الأول / إدارة أعمال

جامعة الدمام / التعليم عن بعد- إحساس

السؤال ١

من طرق عرض البيانات المفردة:

A. المدرج التكراري

b. المنحنى التكراري

c. الدائرة او القطاعات الدائرية

d. المضلع التكراري

السؤال ٢

من طرق سحب العينات طريقة العينة العشوائية العنقودية خصائص المجتمع لهذه الطريقة هي

a. متجانس و غير معلوم حجمه

b. غير متجانس وغير معلوم حجمه

c. متجانس ومعلوم حجم المجتمع

d. غير متجانس ومعلوم حجم المجتمع

السؤال ٣

توزيع تكراري ذو فئات متساوية حيث أن:

الفئات	5-9	10 - 14	15 - 19	20 - 24	المجموع
التكرار	2	5	8	10	25

مركز الفئة الثانية في التوزيع السابق هو

a. 12

b. 7

c. 17

d. 22

السؤال ٤

توزيع تكراري ذو فئات متساوية حيث أن:

الفئات	5-9	10 - 14	15 - 19	20 - 24	المجموع
التكرار	2	5	8	10	25

الحد الادنى الفعلي للفئة الاولى في التوزيع هو

a. 4.5

b. 5.5

c. 5

d. 4

السؤال ٥

توزيع تكراري ذو فئات متساوية حيث أن:

الفئات	5-9	10 - 14	15 - 19	20 - 24	المجموع
التكرار	2	5	8	10	25

طول الفئة بالتوزيع هي

a. 6

b. 8

c. 7

d. 5

السؤال ٦

توزيع تكراري ذو فئات متساوية حيث أن:

الفئات	5-9	10 - 14	15 - 19	20 - 24	المجموع
التكرار	2	5	8	10	25

الفئة الفعلية للفئة الثالثة هي

a. 19.5 – 14.5

b. 18.5 – 14.5

c. 19.5 – 13.5

d. 19 – 14

لا تنسونا من صالح دعائكم

استغفر الله ..

@e7sas_ud

الواجب الثاني لمقرر مبادئ الإحصاء -١٤٣٨

المستوى الأول / إدارة أعمال

جامعة الدمام / التعليم عن بعد- إحساس

السؤال ١

قيمة المئين ٢٥ لهذا التوزيع هي

قيمة المئين 25 لهذا التوزيع هي

حدود الفئات	10 - 17	18 - 25	26 – 33	المجموع
التكرارات	5	8	7	20

A. 17.5
B. 16.5
C. 18.5
D. 9.534

السؤال ٢

المنوال التقريبي لهذا التوزيع هو

مركز الفئة	5	10	15	20	المجموع
التكرار	15	6	5	4	30

A. 20
B. 15
C. 10
D. 5

السؤال ٣

إذا كان الوسط الحسابي لعشر قيم يساوي ٢٠؛ فإن مجموع القيم العشرة يساوي

A. 400
B. 200
C. 300
D. 350

السؤال ٤

قيمة الوسيط لهذا التوزيع تساوي

حدود الفئات	2.5 - 7.5	7.5 - 12.5	12.5 – 17.5	المجموع
التكرارات	4	5	11	20

A. 12.273
B. 13.375
C. 12.955
D. 12.625

@e7sas_ud

السؤال ٥

تعرف على انها الفئة التي تحتوي المئين ٦٠

A. الوسط الحسابي

B. الفئة المئينية

C. الفئة الوسيطية

D. المنوال

السؤال ٦

حسب البيانات التالية رتبة الوسيط هي :(٥٤ ، ٢١،٢٧ ، ٩٠ ، ١٠٠٠ ، ٨٠٠، ٣٠٠)

A. 3.5

B. 4

C. 90

D. 27

السؤال ٧

هو القيمة التي تقسم البيانات المرتبة ترتيبا تصاعديا او تنازليا الى قسمين بحيث يسبقها ٢٠ % من البيانات ويليها ٨٠% من البيانات .

A. الربيع الاول

B. الوسيط

C. المئين ٢٠

D. المئين ٨٠

السؤال ٨

الوسط الحسابي لهذا التوزيع يساوي تقريبا

الوسط الحسابي لهذا التوزيع يساوي تقريبا

مركز الفئة	7	14	21	28	المجموع
التكرار	8	4	5	3	20

A. 12.67

B. 9.67

C. 15.05

D. 11.67

قانون الوسط الحسابي :(مركز الفئة × التكرار) ÷ مجموع التكرارات

لا تنسونا من صالح دعائكم

سبحان الله ..

@e7sas_ud